المعامل	الشعبة	الامتحان الجهوي الموحد للسنة أولى بكالوريا المترشحون الرسميون الموضوع	المملكة المغربية وزارة التربية الوطنية والتعليم الأولي والرياضة الأكاديمية الجهوية للتربية والتكوين جهة الشرق
02	ـ علوم تجريبية ـ علوم رياضية ـ علوم شرعية		
03	ـ علوم الاقتصاد و التدبير		
مدة الإنجاز: 2 س		مادة : التاريخ والجغرافيا	الدورة العادية يونيو 2024

مادة الجغرافيا : الاشتغال على وثائق (10 نقط)

الوثيقة : 1 جدول تطور قيمة الناتج المحلي الإجمالي لأكبر القوى الاقتصادية العالمية ما بين سنتي 2010 و2022 بالتريليون دولار أمريكي:

السنوات	2010	2012	2014	2016	2018	2020	2022
الولايات المتحدة الأمريكية	15	16.2	17.5	18.7	20.5	21	25.4
الاتحاد الأوروبي	14.5	14.6	15.6	13.8	15.9	15.3	16.7
الصين	6	8.5	10.4	11.2	13.8	14.7	17.9

Source : the World Bank National Accounts Data, and OECD National Accounts Data Files. (Date de Consultation 17/03/2024)

*** ملحوظة: 1 تريليون يساوي 1000 مليار.**

الوثيقة 2:

يعمل الاتحاد الأوروبي كسوق موحدة مكونة من 27 دولة. وقد بلغت القيمة الإجمالية لجميع السلع والخدمات المنتجة في الاتحاد (أي الناتج المحلي الإجمالي) 14.5 تريليون أورو في سنة 2021.
ويمثل الاتحاد الأوروبي حوالي 14% من التجارة العالمية. حيث يعد الاتحاد الأوروبي والصين والولايات المتحدة اللاعبين العالميين الثلاثة الرئيسيين في التجارة الدولية. وفي عام 2021، استحوذ الاتحاد الأوروبي على 4.3 تريليون أورو من إجمالي التجارة العالمية.
في حين بلغت قيمة التجارة داخل الاتحاد الأوروبي 6.786 مليار أورو في سنة 2021.
و على مستوى التشغيل، يتوافق معدل العمالة مع نسبة السكان النشيطين. كما يعد معدل البطالة وحجم السكان النشطين من المؤشرات الرئيسية لتطور سوق العمل. غير أنه يلاحظ وجود فجوة في الأجور بين الذكور والإناث.

المصدر : الموقع الرسمي للاتحاد الأوربي https://european-union.europa.eu تاريخ الاطلاع 03 / 05 / 2024

الوثيقة 3:

سجّلت الولايات المتحدة الأمريكية نموا مهما في إجمالي الناتج الداخلي تجاوز التوقعات ، و ازداد التوظيف وواصل المستهلكون الإنفاق رغم ارتفاع معدلات الفائدة، لتنجح بذلك في تجنّب الركود عام 2023. وقد لعبت معدلات البطالة المنخفضة وزيادة الأجور والتوظيف دورا مهما في دفع المستهلكين للإنفاق. حيث ساعد ذلك على تجاوز الاضطرابات التي شهدتها الأعمال التجارية خلال فترة انتشار كوفيد-19 عندما واجه مدراء الشركات والمقاولات صعوبات في التوظيف والتدريب والمحافظة على المواهب.
كما أفادت كبيرة خبراء الاقتصاد "جوليا بولاك" أن نمو الأجور الحقيقية سنويا كان إيجابيا منذ ماي 2023، وأكدت على أن تراجع التضخم وازدياد القوة الشرائية يغذيان الإنفاق القوي للمستهلكين".
و يرتبط هذا الانتعاش الاقتصادي كذلك بسلسلة من الإجراءات قامت بها الحكومة الأمريكية، والتي تضمن مساعدات اقتصادية ومالية مهمة للتعافي من وباء كوفيد...

المصدر : ما هي أسباب القوة المفاجئة للاقتصاد الأميركي؟ https://www.alarabiya.net/aswaq/economy (بتصرف) تاريخ الاطلاع 03 / 05 / 2024

الوثيقة 4:

انتعش النشاط الاقتصادي في الصين في عام 2023، مدفوعا بزيادة الطلب على الخدمات، والاستثمار المرن في التصنيع، وتحفيز البنية التحتية العامة... وبلغ معدل النمو في الصين 5.2% (في الناتج المحلي الإجمالي) ، لكن هذا النمو خلال سنة 2024 عرف تباطؤا نظرا للضعف المستمر في قطاع العقارات، واستمرار الطلب العالمي الضعيف على المدى القصير، فضلا عن القيود الهيكلية على النمو، بما في ذلك ارتفاع الديون، وشيخوخة السكان، وتباطؤ نمو الإنتاجية عما كان عليه في الماضي... وسيكون من المهم إجراء إصلاحات هيكلية تكميلية لتعزيز الثقة وإحياء زخم النمو، مثل تحسين تسوية الديون في الصين، وتعزيز البيئة التمكينية للشركات الخاصة...

Source: The World Bank, Sustained policy support and deeper structural reforms to revive China's growth momentum-The World Bank Report. 14/12/2023. (Edited) 2024

اقرأ (ئي) الوثائق بتمعن ثم أنجز (ي) المطلوب:

1 ـ حول(ي) معطيات الجدول إلى مبيان مناسب. 3 ن

2 ـ صف(ي): من خلال المبيان الذي أنجزته، تطور قيمة الناتج الداخلي الخام للقوى الاقتصادية الثلاث ما بين 2010 و 2022. 2 ن

3 ـ استخرج (ي) من الوثائق المعطيات التالية: 3 ن

أ ـ من الوثيقة 2: مظاهر الاندماج الاقتصادي بين دول الاتحاد الأوربي.

ب ـ من الوثيقة 3: العوامل المفسرة لنمو الناتج الداخلي الخام بالولايات المتحدة الأمريكية.

ج ـ من الوثيقة 4: التحديات التي تواجه الاقتصاد الصيني.

4 ـ اكتب (ي) فقرة مترابطة ومتناسقة الأفكار ، تبرز (ين) فيها أهم معيقات الاندماج بين دول الاتحاد الأوربي. 2 ن

مادة التاريخ : الموضوع المقالي (10 نقط)

اكتب (ي) مقالا تاريخيا في أحد الموضوعين:

الموضوع الأول:

عبر الشعب المغربي عن رفضه لنظام الحماية والاستغلال الاستعماري من خلال مقاومة مسلحة. والتي تطورت إلى مقاومة سياسية قادت الكفاح من أجل الاستقلال.

اكتب (ي) موضوعا مقاليا تناقش فيه ما يأتي:

ـ السياق التاريخي لفرض الحماية على المغرب.

ـ مظاهر الاستغلال الفلاحي وانعكاساته على المغرب خلال فترة الحماية.

ـ تطور الكفاح المغربي ضد نظام الحماية ما بين 1930 و1953م

الموضوع الثاني:

شهدت أوربا خلال فترة ما بين الحربين العالميتين تطورات مهمة، أثرت على أوضاع الديمقراطيات الليبرالي، وساهمت في عودة التوتر من جديد للعلاقات الدولية والتمهيد لاندلاع الحرب العالمية الثانية.

اكتب (ي) موضوعا مقاليا تناقش فيه ما يأتي:

ـ التطورات السياسة بإيطاليا وألمانيا بعد الحرب العالمية الأولى.

ـ الآثار الاقتصادية والسياسية للأزمة على أوربا ودورها في اندلاع الحرب العالمية الثانية.

ـ النتائج الاقتصادية والسياسية للحرب العالمية الثانية.

المعامل	الشعبة	الامتحان الجهوي الموحد للسنة أولى بكالوريا (المترشحون الرسميون) عناصر الإجابة	المملكة المغربية وزارة التربية الوطنية والتعليم الأولي والرياضة الأكاديمية الجهوية للتربية والتكوين جهة طنجة تطوان الحسيمة
02	ـ علوم تجريبية ـ علوم رياضية ـ علوم شرعية		
03	ـ علوم الاقتصاد و التدبير		
1/6	مدة الإنجاز :2 س	مادة : التاريخ والجغرافيا	الدورة العادية 2024

مادة الجغرافيا : الاشتغال على وثائق (10 نقط)

عناصر الإجابة	سلم التنقيط
1 ـ تحويل معطيات جدول الوثيقة 1 إلى مبيان بالأعمدة أو بالمنحنى . يراعى في تقويم إنجاز المترشح (ة)المواصفات التالية : ضبط المقياس، المفتاح، العنوان، الدقة ، الوضوح وحسن التقديم .	3ن
2 ـ وصف تطور قيمة الناتج الداخلي الخام للقوى الاقتصادية الثلاث ما بين 2010 و 2022 انطلاقا من المبيان المنجز : * ارتفاع مهم و متواصل للناتج الداخلي الخام بالنسبة للولايات المتحدة و الصين * ارتفاع متذبذب لدى الاتحاد الأوربي . * تفوق الصين والولايات المتحدة على الاتحاد الأوربي من حيث هذا المؤشر الاقتصادي .	2ن
3 ـ استخرج (ي) من الوثائق المعطيات التالية : أ ـ من الوثيقة 2 مظاهر الاندماج الاقتصادي بين دول الاتحاد الأوربي : * تكوين سوق موحدة تضم 27 دولة . * ارتفاع قيمة الناتج المحلي الإجمالي للاتحاد (14.5 تريليون أورو 2023) . * ارتفاع قيمة التجارة داخل الاتحاد الأوربي : 6.786 أورو 2021 . * المساهمة بنسبة مهمة في التجارة العالمية بلغت 14% سنة 2021 . * تطور سوق الشغل، توافق معدل العمالة مع نسبة السكان النشيطين .	3 ن توزع كالاتي : 1ن

ب ـ من الوثيقة 3 العوامل المفسرة لنمو الناتج الداخلي الخام بالولايات المتحدة الأمريكية : * انخفاض معدلات البطالة وزيادة الأجور والتوظيف مما ساهم في ارتفاع معدلات الأنفاق والاستهلاك . * تراجع التضخم وارتفاع القدرة الشرائية . * إجراءات وتدابير الحكومة الفدرالية : ... * الدعم الحكومي ...	1ن
ج ـــ من الوثيقة 4 التحديات التي تواجه الاقتصاد الصيني : * الضعف المستمر في قطاع العقارات . * استمرار انخفاض الطلب العالمي ... * القيود الهيكلية على النمو الاقتصادي : ارتفاع الديون، وشيخوخة السكان، وتباطؤ نمو الإنتاجية ...	1ن
4 ـــ كتابة فقرة مترابطة و متناسقة الأفكار حول أهم معيقات الاندماج بين دول الاتحاد الأوربي : ـــ التباين الاقتصادي والاجتماعي بين الدول الأعضاء : ... ـــ المنافسة الخارجية من طرف الأقطاب الاقتصادية القوى الصاعدة ... ـــ شيخوخة الهرم السكاني وبطء وثيرة النمو الديمغرافي ونقص اليد العاملة... ـــ امتناع بعض الدول الأعضاء عن استعمال عملة الأورو . ـــ ضعف المستوى التنافسي لبعض الصناعات الإعلامية والإلكترونية. ـــ تداعيات انسحاب بريطانيا من الاتحاد الأوربي ...	2ن

مادة التاريخ : الموضوع المقالي (10 نقط)

عناصر الإجابة	سلم التنقيط
الموضوع الأول :	
يقوم إنجاز المترشح (ة) في هذا الموضوع بناء على ثلاثة مستويات:	2ن توزع كالاتي :
المستوى الأول: الجانب المنهجي.	
مقدمة مناسبة: تأطير الموضوع مجاليا و موضوعاتيا ، وطرح أسئلة مناسبة لمعالجة الموضوع.	1ن
تصميم مناسب: تقسيم العرض إلى فقرات يحكمها منطق مستمد من الأسئلة المطروحة في المقدمة.	0.5ن
خاتمة مناسبة: استخلاص عام مع فتح الموضوع على امتدادات منطقية.	0.5ن
المستوى الثاني : الجانب المعرفي .	
الفقرة الأولى : السياق التاريخي لفرض الحماية على المغرب :	7ن توزع كالاتي :
أ ـــــ ظروف داخلية :	
* سياسيا : ضعف السلطة المركزية سواء في عهد السلطان مولاي عبد العزيز أو أخيه مولاي عبد الحفيظ ، عدم الاستقرار السياسي وانعدام الأمن، الفتن الداخلية انتشار الثورات والتمردات (ثورة بوحمارة و حركة الريسوني)...	2ن
*اقتصاديا واجتماعيا: تأزم الأوضاع الاقتصادية والمالية وفراغ خزينة الدولة، تراكم القروض الأجنبية بسبب ارتفاع تكاليف إخماد الثورات والفتن الداخلية وفشل الإصلاح الضريبي وبعض الكوارث كالجفاف والجراد وتقلص الإنتاج ... مما أدى إلى تدهور الأوضاع المعيشية والاجتماعية للسكان ...	
ب ـــــ ظروف خارجية :	
* تزايد حدة التنافس الامبريالي حول المغرب عند مطلع القرن 20م مما أدى إلى حدوث أزمات دولية حول المغرب : أزمتي 1905 و 1911م...	
* عقد فرنسا لعدة تسويات و اتفاقيات لإزاحة الدول الامبريالية المنافسة و الانفراد بالمغرب مثل : الاتفاق الودي 1904 ، مؤتمر الجزيرة الخضراء 1906 ، اتفاقية برلين مع ألمانيا 1911 م .	
* التدخل العسكري الأجنبي بالمغرب تمهيدا لاستعماره: احتلال وجدة والدار البيضاء 1907م، التدخل الإسباني في شمال المغرب سنة 1909م، التدخل العسكري الفرنسي في الرباط وفاس سنة 1911م...	

الفقرة الثانية : مظاهر الاستغلال الفلاحيي وانعكاساته بالمغرب خلال فترة الحماية. **أ ــ مظاهر الاستغلال الفلاحي:** *** في الميدان الفلاحي : الاستلاء على أجود الأراضي الفلاحية بوسائل مختلفة : الاستيطان الزراعي الرسمي / الخاص ، تركيز السياسة الاستعمارية على الزراعة التسويقية و دعم الفلاحة الاستعمارية ...** **ب ـــ انعكاسات الاستغلال الاستعماري:** *** ظهور ازدواجية في النشاط الفلاحي : فلاحة استعمارية عصرية و فلاحة محلية تقليدية / تمركز الأراضي الخصبة في يد المعمرين الأوربيين/ انتشار بعض الزراعات التسويقية على حساب الزراعات المعيشية / إدخال المغرب في علاقات الإنتاج الرأسمالية القائمة على الملكية الخاصة و تحويله إلى سوق لتصريف البضاع الأوربية و مصدر للمواد الأولية/ تضرر القطاع الحرفي وإفلاس العديد من الحرف التقليدية ...** *** تفكك النظام القبلي الجماعي /تأزم الأوضاع الاجتماعية للفلاحين / انتشار الهجرة القروية نحو المدن و المراكز المنجمية / إفلاس التجار و الصناع التقليديين المغاربة أمام منافسة الاقتصاد الاستعماري العصري / نشأة الطبقة العاملة التي تمركزت في المدن الكبرى ، التي عانت من الاستغلال الرأسمالي وعاشت في ظروف اجتماعية مزرية...**	**2ن**
الفقرة الثالثة : تطور الكفاح المغربي ضد نظام الحماية ما بين 1930 و 1953 م *** تطور المقاومة السياسية بقيادة الحركة الوطنية ما بين 1930 و 1944م :** **ـ ظروف نشأة الحركة الوطنية و مطالبها خلال الثلاثينات : ...** **ـ عوامل تحول الحركة الوطنية من المطالبة بالإصلاح إلى المطالبة بالاستقلال خلال الأربعينات : ...** **ـ تقديم عريضة المطالبة بالاستقلال 11 يناير 1944 م ...** **- زيارة محمد الخامس لطنجة 1947م...** **- نفي السلطان محمد الخامس سنة 1953م...**	**3ن**
المستوى الثالث : الجانب الشكلي: **- سلامة اللغة – خط واضح ومقروء - حسن شكل تقديم المنتوج .**	**1ن**

الموضوع الثاني : **يقوم إنجاز المترشح (ة) في هذا الموضوع بناء على ثلاثة مستويات:** **المستوى الأول: الجانب المنهجي.** **مقدمة مناسبة: تأطير الموضوع مجاليا وموضوعاتيا، وطرح أسئلة مناسبة لمعالجة الموضوع.** **تصميم مناسب: تقسيم العرض إلى فقرات يحكمها منطق مستمد من الأسئلة المطروحة في المقدمة.** **خاتمة مناسبة: استخلاص عام مع فتح الموضوع على امتدادات منطقية.**	**2ن** **توزع كالاتي :** **1ن** **0.5ن** **0.5ن**
المستوى الثاني : الجانب المعرفي . **الفقرة الأولى : التطورات السياسة بإيطاليا و ألمانيا بعد الحرب العالمية الأولى:** **ملاحظة: يتم التركيز فقط على التطورات السياسية.** **أ ـــــ في إيطاليا :** *** عجز حكومة الملك فيكتور إيمانويل الثالث عن إيجاد حلول للمشاكل الاقتصادية والاجتماعية التي خلفتها الحرب.** *** تزايد الضغط على الملك من طرف الحزب الفاشي بقيادة موسوليني، الذي أصبح نفوذه يتزايد لاستخدامه العنف السياسي...كما تزايدت قوة المعارضة اليمينية والاشتراكية والاضطرابات السياسية الداخلية، فاضطر الملك الايطالي إلى تعيين موسوليني على رأس الحكومة و كلفه بتشكيلها سنة 1922م.** *** شرع موسولوني بعد وصوله إلى السلطة في وضع أسس النظام الديكتاتوري الفاشي في إيطاليا، حيث أصدر قوانين جديدة ساعدته على التحكم في جميع السلطات.**	**7ن** **توزع كالاتي:** **1ن**
ب ـــــ في ألمانيا : *** فرض الحلفاء على ألمانيا بعد الحرب حكومة فيمار لفرض الديمقراطية.** *** قيام بين تحالف الاشتراكيين والوسط المسيحي والشيوعيين السبارطاكيين (الحركات اليسارية) الذين قاموا بثورة بزعامة ليبنيخت ولوكسومبرغ لكنها فشلت.** ***استغل الحزب النازي الذي تزعمه أدولف هتلر التضخم والأزمة الاقتصادية والاجتماعية ونقمة الشعب على شروط فرساي، فوسع قاعدته من العاطلين عن العمل والمهمشين. وأمام تفاقم الأوضاع وبضغط من التحالف البورجوازي النازي عين الرئيس الألماني (هندنبورغ) هتلر بداية الثلاثينات مستشارا للرايخ الألماني ليجمع بين منصبي المستشار ورئيس الجمهورية، ثم شرع في بناء النظام الديكتاتوري النازي بألمانيا...**	**1ن** **2ن**
الفقرة الثانية : الآثار الاقتصادية والسياسية للأزمة على أوربا و دورها في اندلاع الحرب العالمية الثانية. **أ ـــ الآثار الاقتصادية والسياسية لأزمة 1929م على أوربا:** *** اقتصاديا: إفلاس البنوك الأوروبية، وتوقفها عن تمويل الاستثمارات وقروض الاستهلاك/ إغلاق عدد كبير من المصانع والمتاجر/ وركود الإنتاج و التجارة/ استفحال ظاهرة التضخم...** *** سياسيا: فقدان الشعوب الأوربية لثقتها في الأنظمة الديمقراطية والبرلمانية /تزايد نفوذ التيارات**	

و الأحزاب اليمينية المتطرفة / حدوث بعض الاضطرابات السياسية / مساعدة بعض الأنظمة الدكتاتورية على الوصول إلى الحكم مثل النظام النازي في ألمانيا... ب ـــــ دور أزمة 1929م في اندلاع الحرب العالمية الثانية: * مساهمة آثار الأزمة في قيام أنظمة ديكتاتورية توسعية ببعض الدول الرأسمالية منها النظام النازي الألماني بقيادة هتلر والنظام الفاشي بإيطاليا بقيادة موسوليني، بالإضافة إلى النظام العسكري الياباني، وقد حاولت هذه الانظمة حل الأزمة الاقتصادية عن طريق السياسة التوسعية، مما أدى إلى اصطدامها بالأنظمة الرأسمالية الديمقراطية (فرنسا، بريطانيا، الولايات المتحدة الأمريكية). *استغلال الأنظمة الديكتاتورية خاصة النظامين الفاشي في إيطاليا والنازي في ألمانيا.	1ن
الفقرة الثالثة : النتائج الاقتصادية والسياسية للحرب العالمية الثانية: * النتائج الاقتصادية: تدمير عدد كبير من المدن و القرى والبنيات التحتية / تخريب وسائل الإنتاج / انهيار الإنتاج الفلاحي و الصناعي / ارتفاع التكاليف المالية للحرب وامتصاصها لنسب مرتفعة من الناتج المحلى للدول المتحاربة... * النتائج السياسية: عقد الحلفاء عدة مؤتمرات مثل مؤتمر يالطا م مؤتمر بوتسدام 1945 لتدارس خريطة عالم ما بعد الحرب / حدوث بعض التغيير في الخريطة السياسية لأوربا / التقسيم و الاحتلال الرباعي لألمانيا من طرف الدول المنتصرة في الحرب/ تغير النظام الدولي من خلال ظهور نظام القطبية الثنائية، الذي تميز بانقسام العالم إلى معسكرين: الرأسمالي والاشتراكي، وقد تميزت العلاقة بينهما بالتوتر و الصراع في إطار ما سمي ب " الحرب الباردة "/ تأسيس منظمة الأمم المتحدة سنة 1945، التي استهدفت الحفاظ على السلم و الأمن الدوليين وتنسيق وتعزيز التعاون الدولي في ميادين مختلفة...	2ن
المستوى الثالث : الجانب الشكلي: سلامة اللغة – خط واضح ومقروء - حسن شكل تقديم المنتوج .	1ن

المملكة المغربية
وزارة التربية الوطنية والتعليم الأولي والرياضة
الأكاديمية الجهوية للتربية والتكوين لجهة الشرق
المركز الجهوي للامتحانات

الامتحان الجهوي الموحد لنيل شهادة البكالوريا
الدورة العادية 2023

المادة: التاريخ والجغرافيا	* المستوى: الأولى بكالوريا * مدة الإنجاز: ساعتان	**الشعبة أو المسلك:** * العلوم التجريبية والرياضية / المعامل: 2 * علوم الاقتصاد والتدبير / المعامل: 3
π HGB1		

الموضوع

❖ مادة التاريخ: الاشتغال بوثائق (10 ن)

اقرأ(ئي) بتمعن الوثائق الأربع الآتية لإنجاز المطلوب:

الوثيقة 1:

"وتعرضت عصبة الأمم لأهم اختبار لها بعد أن أقدمت اليابان على سلسلة من الاعتداءات ضد الصين(...). وتكرر الاختبار على نحو أصعب عندما قامت إيطاليا بغزو الحبشة عام 1935م(...). وعندما جاء الاختبار الثالث والذي عكسته سلسلة التحديات التي بدأها هتلر منذ قراره بإعادة تسليح الرايخ، وتصاعدت بشكل خطير بعد ذلك حتى وصلت إلى حد غزو النمسا ثم تشيكوسلوفاكيا، ولم تستطع العصبة أن تفعل شيئا لوقفه. كان من الواضح أن العصبة قد دخلت مرحلة الانهيار في نفس اللحظة التي اتجه فيها العالم سريعا نحو حرب عالمية جديدة..."

حسن نافعة، الأمم المتحدة في نصف قرن، سلسلة عالم المعرفة، عدد 202، أكتوبر 1995، ص:34- 35، بتصرف.

الوثيقة 2:

" زعزعت الحرب العالمية الثانية أركان النظام الاستعماري(...). كما عملت هزيمة فرنسا سنة 1940م على هز أسطورة قوة المستعمِر التي لا تقهر(...). وقام الحلفاء، رغبة منهم في كسب الشعوب المستعمَرة إلى جانبهم في حربهم على هتلر، بمنحهم وعودا معسولة. وأعلن الميثاق الأطلسي عن حق كل الشعوب في اختيار شكل السلطة التي يريدون العيش في ظلها(...). وأكد المغرب مساندته لفرنسا ودعا السلطان الشعب المغربي إلى دعم فرنسا(...). ومَدِّ يد العون لمواجهة الخطر الداهم. لكن ومنذ أن انتهت العداوات تمت المطالبة بقوة متزايدة بفسخ الحماية والاعتراف بالاستقلال مدعومة بشروط جديدة للنضال المعادي للاستعمار في عالم ما بعد الحرب."

إبراهيم بوطالب وآخرون ، تاريخ المغرب، ترجمة محمد الغرايب، عبد العزيز بل الفايدة، محمد العرجوني، الطبعة 1، مطابع الرباط نت، 2018، ص: 508، بتصرف.

الوثيقة 3:

" لم تكن الحركة الوطنية الفتية إلا وليدة حركة المقاومة والتحرير على يد أبطال الجهاد أمثال موحا أوحمو الزياني، ومحمد بن عبد الكريم الخطابي(...). وهكذا تواصل الصراع ضد المستعمر(...). فأصبح سلميا بعد أن كان حربيا، وشاملا بعد أن كان محدودا. وشغل تقريبا نفس الفترة الزمنية التي تعاونت في سنواتها الأخيرة كل من السياسة والمقاومة لتحقيق الأهداف المشتركة، بين حركتي الكفاح السياسي والجهاد المسلح، ألا وهي الوحدة والسيادة والاستقلال(...). وخلاصة القول أن دولتي الاستعمار، فرنسا وإسبانيا، لقيتا في المغرب من المقاومة المسلحة ومن المقاومة السياسية(...). ما ظل يناوئ [يعارض] الوجود الأجنبي(...) إلى أن انهار."

محمد حسن الوزاني، مذكرات حياة وجهاد: التاريخ السياسي للحركة الوطنية التحررية المغربية،ج3، منشورات مؤسسة محمد حسن الوزاني،1984، ص:7-9،بتصرف.

الوثيقة 4:

" وفي سنة 1956م أعلن رئيس دولة إسبانيا الجنرال "فرانكو" في تصريح مشترك احترامه لاستقلال المغرب و وحدة ترابه، وتعهد بأن يعمل على تنفيذ هذا الاتفاق. وفعلا سحبت إسبانيا في عام 1958م قواتها من منطقة طرفاية وأعادتها إلى المغرب. وفي سنة 1969م سلمت إسبانيا منطقة سيدي إفني للمغرب أيضا، وظلت مدينتا سبتة ومليلية والجزر المتوسطية والمناطق الصحراوية في حيازة إسبانيا(...). وفي يوم 16 أكتوبر عام 1975م وجه جلالة الملك [الحسن الثاني] خطابا أعلن فيه عن توجيه مسيرة سلمية [لاسترجاع منطقة الساقية الحمراء] قوامها 350 ألف متطوع يتم اختيارهم من مختلف الأقاليم، واستند جلالة الملك في ذلك إلى قرار محكمة العدل الدولية التي اعترفت بالحقوق الشرعية للمغرب على صحرائه."

عبد الرحيم بن سلامة، كفاح المغرب من أجل الحرية والديمقراطية، الطبعة 1، مطبعة دار السلام، الرباط، 2006، ص: 173-201، بتصرف.

الـــمـــطـــلـــوب:

1 - ضع (ي) الوثائق الأربع في سياقها التاريخي (الزمن - المكان - الموضوع). 1ن

2 - اشرح (ي) شرحا تاريخيا: – عصبة الأمم – الحلفاء – الحركة الوطنية – المقاومة المسلحة. 2ن

3 - استخرج (ي) المعطيات التاريخية من الوثائق كما يلي:

أ - من الوثيقة 1: أسباب اندلاع الحرب العالمية الثانية ؛ 1ن

ب - من الوثيقة 2: سياسة دول الحلفاء لاستقطاب المستعمرات إلى جانبها في الحرب وموقف المغرب منها؛..... 0.75ن

ج - من الوثيقة 3: أساليب وأهداف المقاومة المغربية للاستعمار الأجنبي؛ 0.50ن

د - من الوثيقة 4: المحطات الكبرى لاستكمال المغرب لوحدته الترابية. 0.75ن

4 - ركب (ي) الفكرة الأساس للوثائق الأربع. 2ن

5 - أكتب (ي)، **اعتمادا على مكتسباتك**، فقرة تبين (ين) فيها النتائج السياسية للحرب العالمية الثانية. 2ن

****

❖ مادة الجغرافيا: الموضوع المقالي (10ن)

أكتب (ي) حسب اختيارك، فـي واحـــــــد من الموضوعين الآتيين:

◆ الموضوع الأول:

تعتبر المنطقة العربية من بين المناطق الأكثر تضررا من ظاهرة التصحر في العالم نتيجة كل من التحولات المناخية والاستخدام غير المعقلن للموارد الطبيعية.

أكتب (ي) موضوعا مقاليا تبين (ين) فيه الآتي:

- **مظاهر وعوامل التصحر بالعالم العربي؛**
- **التدابير التي اتخذها المغرب لترشيد استغلال كل من التربة والغابة.**

****

◆ الموضوع الثاني:

يصنف كل من الاتحاد الأوربي والولايات المتحدة الأمريكية ضمن النماذج الاقتصادية الرائدة على المستوى العالمي.

أكتب (ي) موضوعا مقاليا توضح (ين) فيه ما يلي:

- **مظاهر الاندماج الاقتصادي والمالي داخل الاتحاد الأوربي؛**
- **تجليات القوة الفلاحية للولايات المتحدة الأمريكية والعوامل المفسرة لها.**

الامتحان الجهوي الموحد لنيل شهادة البكالوريا
الدورة العادية 2023
*** عناصر الإجابة ***

المملكة المغربية
وزارة التربية الوطنية والتعليم الأولي والرياضة
الأكاديمية الجهوية للتربية والتكوين لجهة الشرق
المركز الجهوي للامتحانات

المادة: التاريخ والجغرافيا	* المستوى: الأولى بكالوريا * مدة الإنجاز: ساعتان	الشعبة أو المسلك: * العلوم التجريبية والرياضية / المعامل: 2 * علوم الاقتصاد والتدبير / المعامل: 3

π HGB1

عناصر الإجابة	سلم التنقيط
❖ **مادة التاريخ: الاشتغال بالوثائق** (10ن)	
1 - السياق التاريخي: ..... تأثير مجريات الحرب العالمية الثانية على تطورات نضال المغرب من أجل الاستقلال واستكمال وحدته الترابية ما بين ثلاثينيات ومنتصف سبعينيات القرن 20م. ⟵ **[تقبل أيضا الصيغة المفككة]**	1ن
2 - الشرح التاريخي: – عصبة الأمم – الحلفاء – الحركة الوطنية – المقاومة المسلحة. ..... (يصادق على التعاريف التي تتضمن مؤشرات زمنية ومكانية وذات مدلول واضح وسليم ومركز). ⟵ **[تخصص نصف نقطة (0,5) لكل مكون]**	2ن
3 - استخراج المعطيات التاريخية من الوثائق كما يلي: ..... **أ - من الوثيقة 1:** أسباب اندلاع الحرب العالمية الثانية : • السياسة التوسعية للأنظمة الديكتاتورية : – التوسع الياباني في الصين؛ – غزو إيطاليا للحبشة؛ – اجتياح ألمانيا لكل من النمسا وتشيكوسلوفاكيا... • فشل عصبة الأمم في حل الأزمات الناتجة عن السياسة التوسعية للأنظمة الديكتاتورية.	3ن توزع كالآتي 1 ن
ب - من الوثيقة 2: سياسة دول الحلفاء لاستقطاب المستعمرات إلى جانبها في الحرب وموقف المغرب منها : • سياسة دول الحلفاء: تقديمها لوعود بمساعدة المستعمرات على الاستقلال بعد الحرب العالمية الثانية - إصدار الميثاق الأطلسي الذي أعلن عن حق الشعوب في اختيار شكل السلطة التي يريدون العيش في ظلها. • موقف المغرب: مساعدة فرنسا في مقابل المطالبة بفسخ الحماية والاعتراف باستقلاله.	0.75ن
ج - من الوثيقة 3: أساليب وأهداف المقاومة المغربية للاستعمار الأجنبي : • الأساليب: الأسلوب الحربي المعتمد من طرف المقاومة المسلحة، والأسلوب السياسي بالنسبة للحركة الوطنية؛ • الأهداف: الوحدة، والاستقلال والسيادة.	0.50ن
د - من الوثيقة 4: المحطات الكبرى لاستكمال المغرب لوحدته الترابية: – استرجاع منطقة طرفاية 1958؛ – استرجاع منطقة سيدي إفني 1969؛ – استرجاع منطقة الساقية الحمراء 1975.	0.75ن
4 - تركيب الفكرة الأساس للوثائق الأربع: ..... استفادت الحركة الوطنية المغربية من المستجدات الدولية خلال الحرب العالمية الثانية، فانتقلت إلى المطالبة بالاستقلال الذي تم تحقيقه بفضل تعزيز التعاون بين المقاومتين المسلحة والسياسية، ليدخل المغرب مرحلة جديدة من النضال لاستكمال وحدته الترابية. ⟵ **[تقبل كل إجابة لها نفس مضمون الفكرة]**	2ن
5 - كتابة فقرة لتبيان النتائج السياسية للحرب العالمية الثانية: ..... ▪ تغيير الخريطة السياسية لأوربا...؛ ▪ تقسيم مناطق الاحتلال في ألمانيا والنمسا بين الحلفاء؛ ▪ إنشاء منظمة الأمم المتحدة؛ ▪ تحكم نظام القطبية الثنائية في العلاقات الدولية (الحرب الباردة)...	2ن

******* **********

عناصر الإجابة

❖ مادة الجغرافيا: الموضوع المقالي (10ن)

ملحوظة:

ـ تخصص للجانب المنهجي نقطتان (02ن) وللجانب الشكلي نقطة واحدة (01ن)، وتوزع على الشكل الآتي:

*** الجانب المنهجي:** مقدمة مناسبة وطرح الإشكالية **(1ن)**، وضوح ومنطقية التصميم **(0.5ن)** وخاتمة مناسبة **(0.5ن)**؛

*** الجانب الشكلي:** التعبير الجغرافي، اللغة، شكل تقديم المنتوج **(1ن)**.

ـ يتعين على السيد(ة) المصحح(ة) كتابة اختصار [ت] أمام النقطة الممنوحة للتصميم، واختصار [ج.ش] أمام نقطة الجانب الشكلي.

3ن

*** الجانب المعرفي: ينبغي التعامل في تقويم الجانب المعرفي باستحضار العناصر الأساسية دون التقيد بالجزئيات.**

7ن

توزع كالآتي

	الموضوع الأول	الموضوع الثاني
الفقرة الأولى	***مظاهر وعوامل التصحر بالعالم العربي:** ◆ **مظاهر التصحر في العالم العربي: (1.5ن)** ـ تدهور الموارد الطبيعية : + نضوب مياه العيون والآبار والأنهار+ تزايد حدة الجفاف والقحولة + تدهور الغطاء النباتي الطبيعي ... ـ تراجع مساحة الأراضي الصالحة للزراعة :+ زحف الكثبان الرملية على الواحات والأراضي الزراعية + تراجع خصوبة التربة... ◆ **عوامل التصحر بالعالم العربي: (1.5ن)** ـ عوامل طبيعية :+ تقلبات مناخية مؤدية إلى تراجع كمية التساقطات + شدة الرياح الضارة... ـ عوامل بشرية: استخدام غير معقلن لكل من التربة والغطاء النباتي والموارد المائية... **(تقديم المترشح(ة) لمظاهر دالة على هذا الاستخدام غير المعقلن).**	***مظاهر الاندماج الاقتصادي والمالي داخل الاتحاد الأوربي:** ـ إلغاء الحواجز والرسوم الجمركية بين الدول الأعضاء؛ ـ تحقيق حرية مرور اليد العاملة؛ ـ اعتماد سياسة فلاحية مشتركة؛ ـ وضع تدابير تجارية موحدة؛ ـ إقامة مشاريع صناعية مشتركة (التعاون في مجال صناعة طائرة إيرباص)؛ ـ إقامة نظام نقدي أوربي موحد والعمل بعملة موحدة (الأورو) من طرف معظم دول الاتحاد الأوربي...
الفقرة الثانية	***التدابير التي اتخذها المغرب لترشيد استغلال كل من التربة والغابة:** ◆ **التدابير المتخذة في المغرب لترشيد استعمال التربة: (2ن)** ـ بناء الحواجز للتقليل من أثر تعرية الرياح وزحف الرمال الصحراوية؛ ـ التشجير لتثبيت التربة بواسطة جذور الأشجار؛ ـ بناء المدرجات للتقليل من خطر التعرية والانجراف؛ ـ استعمال الأسمدة لتخصيب التربة... ◆ **التدابير المتخذة في المغرب لترشيد استعمال الغابة: (2ن)** ـ اصدار قوانين لحماية الغابة، وتأسيس المندوبية السامية للمياه والغابات ومحاربة التصحر؛ ـ تنظيم حملات التوعية والتحسيس بأهمية الغابة وحمايتها؛ ـ تشجيع عمليات التشجير لتجديد الغابة؛ ـ انشاء محميات طبيعية ومنع الرعي الجائر بالملك الغابوي...	***تجليات القوة الفلاحية للولايات المتحدة الأمريكية والعوامل المفسرة لها:** ◆ **تجليات القوة الفلاحية للولايات المتحدة الأمريكية: (2ن)** ـ تنوع المنتوجات الفلاحية سواء الزراعية منها أو المرتبطة بتربية الماشية؛ ـ ضخامة الإنتاج الفلاحي، باحتلال الولايات المتحدة الأمريكية للمراتب الأولى عالميا في عدة منتوجات؛ ـ فائض الإنتاج في بعض المواد الفلاحية مشجع للصادرات الأمريكية؛ - اندماج الفلاحة مع باقي القطاعات الاقتصادية (الأكروبيزنيس)... ◆ **العوامل المفسرة لقوة الفلاحة الأمريكية: (2ن)** ـ عوامل طبيعية:+انتشار المجالي للوحدات التضاريسية الملائمة للنشاط الفلاحي+ تنوع المناخ... ـ عوامل تقنية:+ البحث العلمي في الميدان الفلاحي +شبكة هيدروفلاحية كثيفة... ـ عوامل تنظيمية:+اندماج الفلاحة ضمن القطاعات الإنتاجية الأخرى في إطار علاقات متبادلة تشمل كل المراحل من الإنتاج إلى الاستهلاك +نظام اقتصادي محفز للاستثمار... ـ عامل ديمغرافي: المجتمع الأمريكي سوق استهلاكي داخلي كبير وبدخل مرتفع...

3 ن

4 ن

الامتحان الجهوي الموحد لنيل شهادة البكالوريا-الدورة العادية 2022

المملكة المغربية
وزارة التربية الوطنية والتعليم الأولي والرياضة
الأكاديمية الجهوية للتربية والتكوين لجهة فاس بكنان

مدة الإنجاز:	2 س
المعامل:	2 /3*
المستوى:	أولى بكالوريا

الشعبة أو المسلك: العلوم التجريبية – العلوم الرياضية – علوم الاقتصاد والتدبير*

المادة: التاريخ والجغرافيا

الموضوع

أولا: مادة الجغرافيا (الاشتغال بالوثائق): 10ن

بين يديك مجموعة من الوثائق، تفحصها جيدا واستعن بما درسته حول الموضوع لإنجاز المطلوب :

الوثيقة رقم 1: درجات التهديد بالتصحر للأراضي المغربية.

درجات التهديد	النسبة المئوية %
• منخفضة	27
• متوسطة	18
• عالية	8
• مناطق صحراوية شديدة الجفاف	47

المصدر:

4ème Rapport sur l'État de l'Environnement du Maroc 2020- version intégrale, p 169 (MINISTERE DE LA TRANSITION ENERGETIQUE ET DU DEVELOPPEMENT DURABLE - Département de l'Environnement - http://www.environnement.gov.ma/images/2021/rapport/REEM4-VERSION_INTEGRALE.pdf)

الوثيقة رقم 2 :

تؤثر ظاهرة التصحر بالمغرب على مساحات شاسعة، وتتزايد خطورتها في ظل المناخ الجاف الذي يتميز بدورات جفاف متكررة وطويلة، وتربة فقيرة قابلة بشدة للتعرية. ينضاف إلى ذلك الاستغلال المفرط الذي تتعرض له الموارد الطبيعية من طرف ساكنة العالم القروي لتلبية حاجياتها اليومية في ظل ما تعيشه من هشاشة، مما يزيد من تدهور الأوساط.

أمام هذا الوضع وما يخلّفه من تداعيات سوسيو-اقتصاديّة وبيئيّة، فإن المغرب ومنذ أمد بعيد بادر إلى القيام بمجهودات جبارة بغية عكس مسار هذه الظاهرة والتخفيف من حدتها، وتشمل على وجه الخصوص الإنجازات الماديّة المرتبطة بتوفير المياه، واستصلاح الأراضي الفلاحيّة، وتهيئة المراعي، والمحافظة على الموارد الغابويّة وتنميتها.

بالنسبة لقطاع المياه والغابات فقد همّت إنجازاته بشكل أساسي المحافظة على المياه والتربة، وذلك عبر مخطّطات التهيئة المندمجة للأحواض المائيّة، ومحاربة زحف الرمال عبر تثبيت الكثبان الرمليّة، وتحسين المراعي، ومكافحة الحرائق والقيام بعمليات التشجير.

المصدر :
http://www.eauxetforets.gov.ma/AccueilAR/SitePages/Lutte.aspx

الوثيقة رقم 3:

تعتبر ظاهرة **التصحر** في مقدمة المعوقات التي تحد من تطوير الموارد الأرضية الزراعية في الدول العربية، حيث تقع معظم الأراضي ضمن المناطق الجافة وشبه الجافة، مما يعرضها لعوامل التدهور والزحف العمراني. وتقدر مساحة الأراضي الصحراوية في الدول العربية حسب تقديرات المنظمة العربية للتنمية الزراعية بنحو 8.9 مليون كلم^2، أي حوالي ثلاثة أرباع المساحة الإجمالية للدول العربية... وتتفاوت حدة التصحر في الدول العربية، حيث توجد أكبر المساحات المتصحرة في كل من ليبيا ومصر والأردن، كما تعتبر الإمارات وقطر والكويت والبحرين من أكثر الدول العربية التي تعاني من زحف التصحر، في حين تعتبر الصومال وتونس وسورية من أقل الدول من حيث المساحات التي تشهد تصحرا.

وترجع أسباب ظاهرة التصحر في الدول العربية إلى مناخها الجاف والى نظم الري التقليدي وضعف الإدارة المتكاملة للموارد المائية والرعي الجائر وقطع الأشجار وانجراف التربة، إلى جانب العوامل البيئية والمناخية. يعتبر تعزيز التعاون العربي في مجال حماية الغابات والمراعي، ودعم الهيئات التي تعنى بالمحافظة على البيئة، واستصلاح الأراضي وصيانتها، وتحسين أساليب الري، ووضع البرامج والخطط التقنية الهادفة لاستغلال الموارد الزراعية والتشجير من أنجح السبل لإيقاف تمدد هذه الظاهرة.

المصدر: التقرير الاقتصادي العربي الموحد 2021، ص65.
https://www.amf.org.ae/ar/publications/altqryr-alaqtsady-alrby-almwhd/altqryr-alaqtsady-alrby-almwhd-2021

المطلوب:

1. حول(ي) معطيات الوثيقة رقم1 إلى مبيان قطاعي (3 ن)
2. صف(ي) انطلاقا من المبيان المنجز أبعاد ظاهرة التصحر على المجال المغربي (1ن)
3. **استخلص(ي) من الوثيقتين رقم 2 و3 ما يلي:**

أ- الابعاد السوسيو-اقتصادية لظاهرة التصحر بالمغرب وبالعالم العربي (1ن)

ب- العوامل المفسرة لتنامي ظاهرة التصحر بالمغرب وبالعالم العربي.(1.5ن)

ج- الجهود المبذولة لمواجهة التصحر بالمغرب وبالعالم العربي . (1.5ن)

4. أكتب(ي) فقرة توضح(ين) من خلالها الاختيارات المجالية لسياسة إعداد التراب الوطني . (2 ن)

ثانيا: مادة التاريخ (موضوع مقالي): 10ن

اكتب (ي) في أحد الموضوعين التاليين:

الموضوع الأول:

عرفت الأوضاع الاجتماعية والفكرية بالعالم الرأسمالي خلال القرن 19، ومطلع القرن 20 عدة تحولات.

اكتب (ي) موضوعا مقاليا تبين(ين) من خلاله العناصر التالية:

- التحولات الاجتماعية في العالم الرأسمالي خلال القرن19م؛
- التحولات الفكرية وبروز الحركة العمالية والنقابية؛
- النتائج الاجتماعية للحرب العالمية الأولى.

الموضوع الثاني:

تزامنت صيرورة "اليقظة الفكرية" بالمشرق العربي مع "محاولات الإصلاحات" التي عرفها المغرب خلال القرن 19م، لمواجهة الأطماع الأجنبية.

اكتب (ي) موضوعا مقاليا تبين(ين) ذلك من خلال تناول العناصر التالية:

- تعريف اليقظة الفكرية ودوافعها؛
- إبراز أفكار التيار السلفي؛
- تعريف إصلاحات المخزن المغربي وتفسير محدوديتها؛

الامتحان الجهوي الموحد لنيل
شهادة البكالوريا-الدورة العادية2022

المملكة المغربية
وزارة التربية الوطنية والتعليم الأولي والرياضة
الأكاديمية الجهوية للتربية والتكوين لجهة فاس مكناس

الشعبة أو المسلك	العلوم التجريبية – العلوم الرياضية – علوم الاقتصاد والتدبير*	مدة الإنجاز:	2 س
المادة:	التاريخ والجغرافيا	المعامل:	2 / 3*
		المستوى:	أولى بكالوريا

عناصر الإجابة وسلم التنقيط

أولا الاشتغال بوثائق: مادة الجغرافيا10/10ن

عناصر الإجابة	التنقيط
1- تحويل معطيات الوثيقة رقم1 إلى مبيان قطاعي(دائرة أو نصف دائرة) مع احترام معايير الإنجاز(دقة الإنجاز وصحته؛ العنوان، المقياس، المفتاح)	3ن
2- وصف أبعاد ظاهرة التصحر على المجال المغربي انطلاقا من المبيان المنجز **أبعاد مجالية تتجلى في** اتساع المجال الصحراوي (47%) واحتمالات امتداده مستقبلا (يطال التهديد حوالي 26%).	1ن
3- استخلاص من الوثيقتين رقم 2 و3 : أ- **الأبعاد السوسيو-اقتصادية**:الحد من تطوير الموارد الأرضية الزراعية والتأثير في التنمية وتعميق الهشاشة؛	1 ن
ب- العوامل المفسرة لتنامي ظاهرة التصحر بالمغرب وبالعالم العربي: • طبيعية: سيادة المناخ الجاف وتكرار دورات الجفاف والتربة الفقيرة المهددة بالتعرية والانجراف؛ • بشرية: الاستغلال المفرط للموارد الطبيعية (قطع الغابة والري التقليدي والرعي الجائر) إضافة الى الزحف العمراني.	1.5ن
ج- الجهود المبذولة لمواجهة التصحر بالمغرب وبالعالم العربي: • في المغرب: - توفير المياه واستصلاح الأراضي والحد من زحف الرمال؛ - تهيئة المراعي والمحافظة على الموارد الغابوية وتنميتها (التشجير، مكافحة الحرائق...) - التخطيط والتهيئة المندمجة للأحواض المائية. • العالم العربي: - تعزيز التعاون بين الدول العربية في الموضوع؛ - دعم الهيئات التي تعنى بالمحافظة على البيئة استصلاح الأراضي وصيانتها وتحسين أساليب الري؛ - وضع الخطط التقنية لاستغلال الموارد الطبيعية.	1.5ن
4- كتابة فقرة توضح الاختيارات المجالية لسياسة إعداد التراب الوطني، ينتظر الإشارة الى المجالات السبعة وغاياتها : -الأقاليم الشمالية والشرقية:تدعيم البعد الأورومتوسطي وتأهيل المجالات الحدودية؛ - المناطق الجبلية:المحافظة على الموارد الطبيعية وتحقيق التضامن المجالي؛ - البحر و الساحل: تعزيز الانفتاح على الخارج وتدبير الموارد البحرية والحفاظ عليها؛ -المناطق الصحراوية: تحقيق الاندماج الجهوي وتدبير المجالات الهشة؛ -المدارات السقوية: كسب رهان الأمن الغذائي وتحديات الانفتاح على الأسواق الخارجية؛ - مناطق البور:تحقيق الفعالية الاقتصادية والتوازنات المجالية؛ -الشبكة الحضرية : تأهيل المجالات الحضرية الوطنية بإقرار تنمية شاملة مندمجة.	2ن

عناصر الإجابة	التنقيط
مادة التاريخ (الموضوع المقالي) 10ن	
الموضوع الأول **يقوم المترشح بإنجاز الموضوع بناء على ثلاث مستويات :**	
✓ **المستوى الأول :الجانب المنهجي :** • مقدمة مناسبة يتم فيها تحديد سياق الموضوع التاريخي وتطرح الأسئلة المناسبة لمعالجة العناصر (الإشكالية) • التصميم المناسب: يقسم العرض التحليلي إلى فقرات يحكمها المنطق المستمد من أسئلة المطروحة في المقدمة. • خاتمة مناسبة:يقوم فيها المترشح باستخلاص عام مع إمكانية فتح الموضوع على امتدادات منطقية.	2ن توزع كالآتي: (1ن) (0,5ن) (0,5ن)
✓ **المستوى الثاني :الجانب المعرفي :**	7ن
***الفقرة الأولى:** التحولات الاجتماعية في العالم الرأسمالي خلال القرن 19 – النمو الديمغرافي والحضري: تزايد ديموغرافي مهم في معظم الدول الأوربية، رافقه نمو حضري مهم حيث ظهرت المدن الكبرى المليونية (لندن، باريس...) . – تحولات اجتماعية: خروج المرأة الأوربية للعمل بالإضافة إلى الأطفال، وعانت هذه الفئات من استغلال استعماري ومن ظروف اجتماعية صعبة وبؤس شديد. – الصراع الطبقي: خاصة بين الطبقة البورجوازية والطبقة العاملة بكل فئاتها من جهة أخرى، وقد اتخذ هذا الصراع عدة أشكال كالإضرابات والانتفاضات. مما نتج عنه تزايد الوعي العمالي وتشكيل التنظيمات النقابية.	(2ن) (1ن) (1ن)
***الفقرة الثانية:** التحولات الفكرية وبروز الحركة العمالية والنقابية – التحولات الفكرية: * **المذهب الليبرالي الكلاسيكي:** تطور المذهب خلال القرن 19 حيث دعا إلى حرية المنافسة والمبادرة الحرة وتحرير الاقتصاد من تدخل الدولة.... * مذاهب اشتراكية، منها **الاشتراكية الطوباوية** (سان سيمون، شارل فوريه..) و**الاشتراكية الفوضوية** ("برودون") طالبت بأنسنة الرأسمالية وإقامة نظام اجتماعي بديل تسود فيه العدالة الاجتماعية، ثم **الاشتراكية العلمية** مع"كارل ماركس" و "انجلز" ناهضت البورجوازية، واعتبرت الصراع الطبقي محركا للتاريخ وللتحولات الاجتماعية. – الحركة العمالية والنقابية: "ساهم تزايد الوعي العمالي وتشكيل التنظيمات النقابية (النقابات – الأمميات) في الدفاع عن حقوق العمال وتحسين أوضاعهم المهنية والاجتماعية، حيث تمكنت من انتزاع عدة مكاسب مثل الحد من تشغيل الأطفال والتأمين ضد المرض وحوادث الشغل وتحديد ساعات العمل والحق في الإضراب، والانتماء النقابي...	(3ن) (2ن) (1ن)
***الفقرة الثالثة:** النتائج الاجتماعية للحرب العالمية الأولى. – الخسائر البشرية للحرب (خاصة بألمانيا والنمسا وفرنسا وبريطانيا) وكانت متفاوتة الحجم، (عدد القتلى حوالي 15 مليون نسمة)، إضافة إلى عدد كبير من المعطوبين والمعاقين، و بالتالي ارتفاع كلفة الرعاية الاجتماعية. – تضرر الأوضاع الاجتماعية جراء ارتفاع الأسعار والبطالة وتزايد عدد الأرامل واليتامى وارتفاع نسبة الشيخوخة، كما تراجعت الفئة النشيطة. (أزمات اجتماعية في روسيا، ألمانيا ، فرنسا...)	(2ن)
المستوى الثالث، الجانب الشكلي: لغة سليمة من الأخطاء؛- خط واضح و مقروء وشكل مقبول في تقديم المنتوج.	1ن

هام جدا : يتعين على السيد (ة) المصحح (ة) ما يأتي :

- **كتابة اختصار [ت] أمام النقطة الممنوحة لتصميم الموضوع ؛**
- **كتابة اختصار [ج.ش] أمام النقطة الممنوحة للجانب الشكلي.**

الامتحان الجهوي الموحد لنيل شهادة البكالوريا -الدورة العادية

المادة: التاريخ والجغرافيا | عناصر الإجابة وسلم التنقيط

عناصر الإجابة	التنقيط
الموضوع الثاني	
يقوم المترشح بإنجاز الموضوع بناء على ثلاث مستويات :	
✓ **المستوى الأول :الجانب المنهجي :**	2ن توزع كالآتي:
• مقدمة مناسبة يتم فيها تحديد سياق الموضوع التاريخي و يطرح الأسئلة المناسبة لمعالجة العناصر، (الإشكالية)	(1ن)
• التصميم المناسب :يقسم العرض التحليلي إلى فقرات يحكمها المنطق المستمد من الأسئلة المطروحة في المقدمة .	(0,5ن)
• خاتمة مناسبة :يقوم فيها المترشح (ة) باستخلاص عام مع إمكانية فتح الموضوع على امتدادات منطقية.	(0,5ن)
✓ **المستوى الثاني : الجانب المعرفي :**	7ن توزع كالآتي:
ضرورة التعامل في تقويم الجانب المعرفي باستحضار العناصر الأساسية دون التقيد بالجزئيات	
***الفقرة الأولى:** تعريف اليقظة الفكرية ودوافعها	(2ن)
- التعريف:اليقظة الفكرية حركة فكرية شهدها المشرق العربي(الشام ومصر) خلال القرن 19م، وتزعمها مفكرون سلفيون وعلمانيون، استهدفت انتقاد الأوضاع العامة والخروج من حالة الجمود الفكري و التخلف.	(0.5)
- الدوافع: **تعددت ويمكن إبراز ما يلي**	
العوامل السياسية: تأثير الحملة الفرنسية على مصر والتي قادها "نابليون بونابرت" ما بين 1798 و 1801م + ضعف السلطة العثمانية وفشل إصلاحات 1839م + الإصلاحات التي قام بها محمد علي (حكم مصر خلال ق 19) بمصر + سياسة التتريك + الاحتلال الأوربي لبعض البلدان العربية...	(1,5ن)
العوامل الثقافية:تأثير البعثات الطلابية المصرية العائدة من الغرب والمشبعة بالأفكار المتنورة + ظهور الجمعيات الثقافية بمصر وبلاد الشام + انتشار قيم جديدة كالتسامح ما بين مكونات المجتمع العربي رغم اختلاف الديانات...	
العوامل الاجتماعية:بروز طبقة وسطى وخاصة في سوريا ولبنان ومصر + ظهور مؤسسات ثقافية إسلامية ومسيحية بالشام + تزايد الشعور القومي كرد فعل على سياسة التتريك العثمانية ...	
***الفقرة الثانية :** إبراز أفكار التيار السلفي.	(2ن)
تزعم هذا التيار جمال الدين الأفغاني ومحمد عبده وعبد الرحمن الكواكبي، وقد دعا إلى:	
- المجال الديني :اعتمد على المرجعية الدينية بالدعوة إلى العودة إلى ما جاء به القرآن الكريم والسنة، ومحاربة البدع؛	
- في المجال الاجتماعي :تحقيق العدالة الاجتماعية، تعليم المرأة وتحريرها ، الاهتمام بالتربية والتعليم الأخلاقي ؛	
- المجال السياسي: المطالبة بوضع نظام سياسي يراعي المبادئ الإسلامية (الشورى)، الدعوة إلى الوحدة بين كافة المسلمين لمواجهة الاستعمار ونبذ الاستبداد ...	
***الفقرة الثالثة:** تعريف إصلاحات المخزن المغربي وتفسير محدوديتها	(3ن)
- التعريف: مختلف الإصلاحات العسكرية، الإدارية و المالية ...التي سعى من خلالها سلاطين المغرب (المولى عبد الرحمان- سيدي محمد بن عبد الرحمان وابنه مولاي الحسن الأول) تجاوز الآثار السلبية للضغوط الاستعمارية على المغرب خلال القرن 19 .	
- تفسير محدوديتها: ساهمت عدة عوامل في محدودية الإصلاحات المغربية للقرن 19م، أهمها:	
على المستوى الداخلي: - رفض بعض الأعيان والعلماء المغاربة هذه الإصلاحات خوفا من فقدانهم لعدة امتيازات سواء داخل الجيش أو في الأجهزة الإدارية والمالية + غياب نخبة متنورة تحمل فكرا تجديديا تواجه به الفئات المحافظة التقليدية.	
على المستوى الخارجي: ارتفاع الكلفة المالية للإصلاحات ولجوء المغرب إلى الاقتراض من أوربا + تأثير الغرامات المالية على ميزانية الدولة المغربية +عرقلة الدول الأوربية للإصلاحات المغربية لتكريس هيمنتها، وتحقيق أطماعها الاستعمارية + فساد جل البضائع والسلع التي كان يستوردها المغرب من أوربا رغم ارتفاع ثمنها (الأسلحة مثلا).	
✓ **المستوى الثالث، الجانب الشكلي:**	1ن
يتطلب لغة سليمة من الأخطاء؛ وخط واضح ومقروء وشكل مقبول في تقديم المنتوج.	

☜ **هام جدا : يتعين على السيد (ة) المصحح (ة) ما يأتي :**

- كتابة اختصار [ت] أمام النقطة الممنوحة لتصميم الموضوع ؛
- كتابة اختصار [ج.ش] أمام النقطة الممنوحة للجانب الشكلي.

المملكة المغربية
وزارة التربية الوطنية والتكوين المهني والتعليم العالي والبحث العلمي
الأكاديمية الجهوية للتربية والتكوين لجهة الرباط سلا القنيطرة

الدورة العادية: 2021 الموضوع

الامتحان الجهوي الموحد في مادة التاريخ والجغرافيا

- المستوى: الأولى بكالوريا (خاص بالمدرسين)

العلوم التجريبية . العلوم الرياضية المدة 2س المعامل 2

العلوم الاقتصادية والتدبير

1/2

◈ مادة التاريخ: الاشتغال بوثائق: 10/10

اقرأ(ي) بتمعن الوثائق الثلاث الآتية من أجل إنجاز المطلوب:

الوثيقة 1:

« ...بعد احتلال الجزائر سنة 1830، صارت فرنسا جاراً للمغرب، فاعتبر السلطان عبد الرحمان بن هشام أن الواقع يفرض عليه تحمل مسؤولية الدفاع عن المسلمين بعد أن تقوّض حكم الدايات، فاستجاب لبيعة أهل تلمسان، فضلا عن الرغبة في درء الخطر الذي أصبح يتهدد التراب المغربي من جهة الشرق في غياب حدود معلومة للجميع، وسرعان ما أصبح مشكل الحدود يتصدر العلاقة بين المغرب والسلطات الفرنسية بالجزائر، وكان مصدر توتر خطير بين الجانبين، بلغ أوجه في معركة إيسلي سنة 1844، لكن سرعان ما احتكم الجانبان إلى مفاوضات أفضت إلى توقيع اتفاق للامغنية حول الحدود سنة 1845، وكان هذا أول اتفاق حول الحدود في تاريخ المغرب الحديث، وقد تحفظ المغرب من عدة بنود اعتبرها مجحفة، وتَمَنّع عن التصديق عليها لكن الضغوط الفرنسية أجبرته في نهاية المطاف على الاعتراف بالأمر الواقع ...»

عكاشة برحاب، المغرب وفرنسا من سياسة حسن الجوار إلى الاحتلال العسكري 1901 . 1907، الطبعة الأولى؛ مطبعة الرباط نيت، 2007، ص. 18.

الوثيقة 2 :

«... أما السلطان مولاي الحسن الأول، فقد منح للجيش عتاداً عصرياً كالمدفعية ونادى على بعض المدربين الأوروبيين لتعليم الجنود المغاربة استخدام الأسلحة الحديثة، كما استعان بمهندسين إيطاليين لتأسيس مصنع للسلاح والذخيرة في فاس الجديد يُسمى الماكينة، ثم اقتبس من حاكم مصر محمد علي باشا إرسال بعثات من الطلبة المغاربة إلى المعاهد العسكرية الأوروبية ليتعلموا فيها الفنون والتقنيات العسكرية، كما استقدم بعض الخبراء العسكريين إلى المغرب [...] رغم هذه الإصلاحات المخزنية والجهود فقد ظلت البنية التحتية في المغرب ضعيفة وغير مكتملة باستثناء بعض المعدات البحرية كأرصفة الموانئ ومصابيح الإنارة والإشارات التي تساعد السفن على الرسوّ بسلام وتسهّل استلام البضائع...»

دانييل ريفيه، تاريخ المغرب. من مولاي إدريس إلى محمد السادس، ترجمة المهندس أحمد ابن الصديق، الطبعة الأولى؛ المركز الثقافي العربي، الدار البيضاء، 2020، ص. 255. (بتصرف)

الوثيقة 3:

«...تعمقت الأزمات في المغرب من جراء استفحال العواقب السياسية والاقتصادية للحمايات القنصلية ... وعرقلت الدول الاستعمارية وفي طليعتها فرنسا واسبانيا، الطامعتان في المغرب كل الجهود بهدف إفشال إصلاحات المخزن والتمهيد بذلك لفرض نظام الحماية على المغرب. وأمام هذا الواقع المتردي انتهت الدول الأوربية المهتمة بمصير المغرب إلى عقد سلسلة من الاتفاقيات السرية والعلنية ... مما مهد الطريق أمام عقد مؤتمر دولي بالجزيرة الخضراء(7أبريل1906). وانتهى هذا المؤتمر إلى وضع المغرب تحت الوصاية ... »

أحمد سراج وأخرون، تاريخ الدولة المغربية ،منشورات عكاظ ،الرباط ،2009ص،194

المطلوب:

1) ضع (ي) الوثائق الثلاث في سياقها التاريخي. (الزمن ـ المكان ـ الموضوع).....(1ن)

2) عرف (ي) تاريخيا: معركة إيسلي ـ الإصلاحات المخزنية ـ الحمايات القنصلية ـ نظام الحماية.....(2ن)

3) استخرج(ي) من الوثائق ما يلي:.....(3ن)

أ- من الوثيقة 1: أشكال الضغوط الفرنسية التي تعرض لها المغرب، والنتائج المترتبة عنها؛

ب- من الوثيقة 2: الإصلاحات التي قام بها المخزن المغربي؛

ج - من الوثيقة 3: الظروف العامة الممهدة لفرض الحماية على المغرب.

4) ركب (ي) الفكرة الأساس للوثائق الثلاث. .....(2ن)

5) أكتب(ي) فقرة اعتمادا على مكتسباتك تبرز(ين) فيها الإصلاحات التي قام بها المغرب خلال القرن 19 في ميداني الاقتصاد و التعليم. .....(2ن)

◈ **مادة الجغرافيا: الموضوع المقالي:10/10**

اكتب (ي)، حسب اختيارك في أحد الموضوعين الآتيين:

❖ الموضوع الاول:

يواجه المجال المغربي تدهورا في بعض موارده الطبيعية وهشاشة في موارده البشرية مما دفع الدولة إلى اتخاذ مجموعة من التدابير لعقلنة تدبير موارده الطبيعة، وتنمية قدرات موارده البشرية.

اكتب (ي) موضوعا مقاليا تبين (ين) فيه:

- ✓ مظاهر وضعية الموارد الطبيعية بالمجال المغربي؛
- ✓ مظاهر وضعية الموارد البشرية؛
- ✓ التدابير والأساليب التي اتخذتها الدولة لحماية الموارد الطبيعية وتنمية الموارد البشرية.

❖ الموضوع الثاني:

يعتبر اقتصاد الولايات المتحدة الأمريكية أقوى الاقتصادات على الصعيد العالمي، بفعل تظافر عدة عوامل، ورغم ذلك فاقتصادها لازال يواجه عدة مشاكل وتحديات.

اكتب (ي) موضوعا مقاليا توضح (ين) فيه ما يلي:

- ✓ مظاهر قوة الفلاحة في الولايات المتحدة الأمريكية؛
- ✓ العوامل المفسرة لقوة الصناعة في الولايات المتحدة الامريكية؛
- ✓ المشاكل والتحديات التي تواجه الاقتصاد الأمريكي.

سلم التنقيط	يرجى من السادة الأساتذة التعامل مع عناصر الإجابة التالية بنوع من المرونة ، بقبول أجوبة المترشحين المصاغة بأسلوبهم الخاص

◈ مادة التاريخ: الاشتغال بوثائق (10/10)

(1ن) **1 . السياق التاريخي للوثائق الثلاث (تقبل الصيغتان المفككة والمدمجة) بالإشارة إلى ما يفيد:**

الزمن: القرن 19

المكان: المغرب

الموضوع: التنافس الامبريالي والضغوط الأوربية على المغرب ومحاولات الإصلاح

(2ن) **2 . التعريف التاريخي: يقبل كل تعريف سليم للمفاهيم الآتية:**

معركة إيسلي . إصلاحات المخزن . الحمايات القنصلية . نظام الحماية

(3ن) **3 – الاستخراج من الوثائق :**

توزع كالآتي

(1ن) **أ . من الوثيقة 1: أشكال الضغوط الفرنسية على المغرب والنتائج المترتبة عنها**

. **أشكال الضغوط:** عسكرية. معركة إيسلي 1844

. **النتائج:** فرض اتفاقية للامغنية 1845 على المغرب وتحفظه على العديد من البنود المجحفة فيها .

(1ن) **ب . من الوثيقة 2: الاصلاحات التي قام بها المخزن خلال القرن 19.**

. تحديث الجيش وتجهيزه بعتاد عسكري عصري . استقدام مدربين أوربيين لتدريب الجيش المغربي على الأسلحة الحديثة . بناء مصنع للسلاح بفاس . إرسال بعثات طلابية إلى الخارج.

(1ن) **ج . الوثيقة 3: الظروف العامة الممهدة لفرض الحماية على المغرب.**

. عرقلة الدول الاستعمارية فرنسا وانجلترا لكل جهود الإصلاحات التي قام بها المخزن

. عقد سلسلة من الاتفاقيات السرية والعلنية لعقد مؤتمر الجزيرة الخضراء .

(2ن) **4 . الفكرة الأساس للوثائق الثلاث: الإشارة إلى "ما يفيد "**

الضغوط الفرنسية على المغرب وردود فعل المخزن لمواجهتها، الظروف العامة الممهدة لفرض الحماية على المغرب.

(2ن) **5 . كتابة فقرة:**

الإصلاحات في الميدان الاقتصادي: . إصلاح المجال الفلاحي من خلال الاهتمام بالزراعات القطنية والسكرية وصناعتهما . استخراج المعادن والفحم الحجري . تطوير البنية التحتية من خلال بناء القناطر والموانئ ...

. الاهتمام بالأسواق التجارية وتنشيط المبادلات . الإصلاحات المالية ...

. الإصلاحات في ميدان التعليم: ارسال البعثات الطلابية الى الخارج . جلب المطبعة . تدريس العلوم . اصلاح مضامين وطرائق التدريس .

مادة الجغرافيا: الموضوع المقالي (10/10)

❖ **الموضوع الاول:**

ملحوظة: يراعى التنظيم المنهجي للموضوع (مقدمة. عرض. خاتمة) يقوم إنجاز المترشح (ة) في هذا الموضوع بناء على ثلاثة مستويات:

✓ **المستوى الأول: الجانب المنهجي:** (2ن)توزع كالآتي

- مقدمة مناسبة: يقوم فيها المترشح (ة) بتأطير الموضوع مجاليا وموضوعاتيا، ويطرح الأسئلة المناسبة لمعالجته؛ (1 ن)
- تصميم مناسب: يقسم المترشح (ة) عرضه التحليلي إلى فقرات يحكمها منطق مستمد من الأسئلة المطروحة في المقدمة؛ (0.5 ن)
- خاتمة مناسبة: يقوم فيها المترشح (ة) باستخلاص عام مع فتح الموضوع على امتدادات منطقية. (0.5 ن)

✓ **المستوى الثاني: الجانب المعرفي.** (7ن)

☜ هام جدا: ينبغي التعامل في تقويم الجانب المعرفي باستحضار العناصر الأساسية دون التقيد بالجزئيات.

يُنتظر من المترشح (ة) أن يستدعي المعارف الجغرافية التي تصب فيما يأتي: توزع الآتي:

- **بالنسبة للفقرة الأولى:** . مظاهر وضعية الموارد الطبيعية بالمجال المغربي. **[ما يفيد]:**

. موارد طبيعية متنوعة ومتفاوت الأهمية . توزيع مجالي غير متكافئ على المجال المغربي. (2ن)

. الخصاص في الموارد الطبيعية: مجال زراعي محدود . الأراضي الصالحة للزراعة أقل من 12%. تدهور في التربة وتراجع الغابات بسبب ضغط التعمير وبسبب الحرائق والتعرية . تراجع نصيب الفرد من الماء أقل من 500م3/سنويا . استنزاف الموارد السمكية.

- **بالنسبة للفقرة الثانية:** مظاهر وضعية الموارد البشرية [ما يفيد]

. نمو ديمغرافي سريع . تمدين متزايد مقابل تراجع نسبة السكان القرويين . ساكنة فتية . توزيع مجالي غير متكافئ . تفاوت في مستوى التنمية البشرية بين المناطق . ارتفاع معدلات البطالة والامية خاصة في الأرياف. (2ن)

- **بالنسبة للفقرة الثالثة:** التدابير والأساليب التي اتخذتها الدولة لحماية الموارد الطبيعية وتنمية الموارد البشرية: **[ما يفيد]** (3ن)

أ . أساليب تدبير الموارد الطبيعية وحمايتها:

. الموارد المائية : بناء السدود . معالجة المياه المستعملة . التنقيب عن المياه الجوفية وتحلية مياه البحر. إصدار قانون الماء . التوعية والتحسيس.

. **التربة:** بناء الحواجز والتشجير لمواجهة تعرية التربة

. **الغابة:** تجديد الغابة . إصدار قوانين لحماية الغابة . إنشاء محميات طبيعية

. **الثروة السمكية:** اعتماد فترة الراحة البيولوجية . منع ومحاربة أساليب الصيد المدمرة . التوعية والتحسيس بأهمية تجدد الثروة السمكية.

. **الطاقة** : ترشيد استعمال الطاقة . اعتماد مراكز لإنتاج الطاقة المتجددة ...

ب . اساليب تنمية الموارد البشرية:

. التصدي للعجز الاجتماعي في الاحياء الفقيرة والجماعات الأشد خصاصة . تشجيع الأنشطة المتيحة للدخل القار. خلق مشاريع إنمائية (قطاعية أو في إطار مشاريع التهيئة و إعداد التراب). الاستجابة للحاجيات الضرورية للأشخاص في وضعية صعبة.

✓ **المستوى الثالث : الجانب الشكلي** 1 ن

. لغة سليمة خالية من الأخطاء.

. خط واضح ومقروء

. شكل مقبول في تقديم الموضوع

☜ **هام جدا: يتعين على السيد(ة) المصحح(ة) كتابة اختصار[ت] أمام النقطة الممنوحة للتصميم، وكتابة اختصار[ج ش] أمام نقطة الجانب الشكلي.**

❖ **الموضوع الثاني :**

يقوم انجاز المترشح في هذا الموضوع بناء على ثلاث مستويات

✓ **المستوى الأول: الجانب المنهجي:** (2ن)

توزع كالآتي

. مقدمة مناسبة: يقوم فيها المترشح (ة) بتأطير الموضوع مجاليا وموضوعاتيا، ويطرح الأسئلة المناسبة لمعالجته: (1 ن)

. تصميم مناسب: يقسم المترشح (ة) عرضه التحليلي إلى فقرات يحكمها منطق مستمد من الأسئلة المطروحة في المقدمة: (0.5 ن)

. خاتمة مناسبة: يقوم فيها المترشح (ة) باستخلاص عام مع فتح الموضوع على امتدادات منطقية. (0.5 ن)

✓ **المستوى الثاني: الجانب المعرفي:** (7ن)

توزع كالآتي:

- **بالنسبة للفقرة الأولى :مظاهر قوة الفلاحة في الولايات المتحدة الأمريكية يشير المترشح إلى[ما يفيد] :** (1.5ن)

انتاج زراعي ضخم ومتنوع . احتلال الولايات المتحدة الامريكية رتب متقدمة عالميا في الإنتاج الزراعي و الحيواني . مساهمة الفلاحة في تشغيل اليد العاملة والدخل الإجمالي ...

- **بالنسبة للفقرة الثانية:العوامل المفسرة لقوة الصناعة في الويات المتحدة الأمريكية يشير المترشح الى [مايفيد]** (2.5ن)

. مؤهلات الوسط الطبيعي :الامتداد الجغرافي . توفر الثروات المعدنية و الطاقية ...

. مؤهلات الموارد البشرية: بنية سكانية فتية . دينامية سكانية نشيطة . تأهيل علمي و تقني للموارد البشرية ...

. مؤهلات تنظيمية: اعتماد النظام الرأسمالي كموجه للحياة الاقتصادية . اعتماد الشركات القوية و المتعددة الجنسية . مساعدة الدولة للقطاعات المتضررة . محدودية تدخل الدولة في توجيه الاقتصاد . ربط البحث العلمي و الجامعة بالتنمية الصناعية...

- **بالنسبة للفقرة الثالثة: المشاكل و التحديات التي تواجه الاقتصاد الأمريكي .يشير المترشح الى [مايفيد].** (3ن)

فائض انتاج فلاحي بسبب تراجع الطلب . إنهاك التربة وتلوث الفرشة المائية . اعتماد الواردات من المواد الأولية . ثقل فاتورة استيراد البترول . اشتداد المنافسة الخارجية . عجز الميزان التجاري . البطالة في صفوف السود و الأقليات . المشاكل البيئية ...

✓ **المستوى الثالث: الجانب الشكلي:** (1 ن)

. لغة سليمة خالية من الأخطاء،

. خط واضح ومقروء

. شكل مقبول في تقديم الموضوع

☜ هام جدا: يتعين على السيد(ة) المصحح(ة) كتابة اختصار[ت] أمام النقطة الممنوحة للتصميم، وكتابة اختصار[ج ش] أمام نقطة الجانب الشكلي.

المملكة المغربية
وزارة التربية الوطنية والتكوين المهني والتعليم العالي والبحث العلمي
الأكاديمية الجهوية للتربية والتكوين لجهة بني ملال - خنيفرة

امتحانات نيل شهادة البكالوريا
الامتحان الجهوي الموحد
المترشحون الرسميون
الدورة العادية 2020
الموضوع

JMI287

المـــادة	المسالك:	مدة الانجاز	المعامل	الصفحة
التاريخ والجغرافيا	العلوم التجريبية والرياضية وعلوم الاقتصاد والتدبير*	120 دقيقة	2 - 3*	1/2

مادة التاريـــخ: الاشتغال بالوثائق (10ن)

أمامك مجموعة من الوثائق، اقرأها (يها) بتمعن، واستعن (ي) بتعلماتك السابقة لإنجاز المطلوب

الوثيقة 1:

« ... يمكن القول بأن **التنافس [الامبريالي]** على المغرب قد اشتد لما أظهره من ضعف وقابلية للاستعمار.
وفي ظل الاستجابة لمتطلبات الثورة الصناعية التي كانت في أوجها، تختلق الدول الأسباب والمبررات، وتصنع لنفسها نوعا من الشرعية لتبرير نزاعها مع غيرها من الدول، وتواجدها في المغرب.
فاهتمامات إنجلترا بالمغرب تعود لمصالحها في المتوسط... وأما فرنسا نفسها فقد كانت حريصة على أمن مستعمرتها (الجزائر)، وكانت تطمح إلى توطيد علاقاتها مع المغرب تحقيقا لهذا الهدف... وتأتي إسبانيا في المرتبة الثالثة لتزاحم الدولتين الأوليين، بحجة أن لها حقوقا تاريخية في المغرب، وتقصد بذلك امتلاكها لمليلية وسبتة...»

محمد العربي معريش، **المغرب الأقصى في عهد السلطان الحسن الأول**، دار الغرب الإسلامي بيروت – لبنان ط: الأولى، 1989 ص: 42 - 44

الوثيقة 2:

« ... منيت القوات العسكرية [المغربية]... بهزيمة نكراء... بإسلي... أمام القوات النظامية الفرنسية... وكانت هذه المعركة فاصلة في التاريخ السياسي والعسكري للبلاد.
وكانت أوربا تحفظ للمغرب هيبته العسكرية حتى **موقعة "إسلي"**؛ لكن هزيمة المغرب فيها بعد قرنين من الانتصارات كشفت النقاب عن مواطن ضعفه، وأبرزت التقدم التكنولوجي والتنظيم العسكري الذي أصبحت عليه فرنسا.
ونتج عن ذلك شعور مغربي قوي بضرورة تحديث مؤسساته وإعادة النظر في بنياته وخصوصا المؤسسة العسكرية...
وزادت هذه الضرورة حدة بعد أن مُني بهزيمة أخرى... في **حرب "تطوان"** أمام الإسبان...»

بهيجة سيمو، **الإصلاحات العسكرية في المغرب 1844 – 1912**، منشورات اللجنة المغربية للتاريخ العسكري – المطبعة الملكية – الرباط، 2000، ص: 16

الوثيقة 3:

« أعاد مولاي الحسن تنظيم الجيش مع تعميم التجنيد الإجباري، وتكوين الإطارات على يد خبراء أجانب، كما وجه عددا مهما من بعثات الطلاب إلى الدول الأوربية لدراسة الهندسة والفنون العسكرية رغبة في أن يسند إليهم تكوين الإطارات الوطنية في المستقبل بدل الأجانب.

وكانت توازي هذه الجهود محاولة متواضعة لتصنيع الأسلحة حيث أنشئ مصنع للبنادق والمدافع الخفيفة بفاس. كما أصلحت كل الموانئ التي كانت بحاجة إلى إصلاح.»

إبراهيم حركات، **المغرب عبر التاريخ**، الجزء الثالث، دار الرشاد الحديثة، الدار البيضاء، الطبعة الثانية 1994، ص 286

الوثيقة 4:

« ... ساهم فتح المغرب في وجه الدول الأوربية في تزايد **الحمايات القنصلية** وتناميها، وهي التي تعدّ من الأسباب الرئيسية التي عرقلت الإصلاحات، إذ أصبح "المَحميون" لا يؤدون الضرائب، ولا يخضعون للسلطة الوطنية، وبالتالي فقدان البلاد لجزء من مداخيلها الكفيلة بتمويل العملية الإصلاحية، وكانت هذه الحمايات الممنوحة للمغاربة، سببًا في عقد مؤتمر مدريد سنة 1880م، لحصر قناصل الدول الأجنبية التي تُشرف على توزيع الحمايات على المغاربة، إلا أنّه ساهم في تزايدها وفتح المغرب أمام القوى الأجنبية.»

أحمد السوالم: الإصلاح التعليمي بالمغرب خلال القرن التاسع عشر https://www.mominoun.com/articles/ 4113

المـــــادة	المسالك:	مدة الانجاز	المعامل	الصفحة
التاريخ والجغرافيا	العلوم التجريبية والرياضية وعلوم الاقتصاد والتدبير*	120 دقيقة	2 - 3*	2/2

JMI&27

اقرأ الوثائق وأجب عن الأسئلة

1- **ضع (ي)** الوثائق الأربع في سياقها التاريخي (الزمن – المكان – الموضوع).....(1 ن)

2- **اشرح (ي)** شرحا تاريخيا: التنافس الامبريالي - موقعة إسلي - حرب تطوان - الحمايات القنصلية.....(2 ن)

3- **استخرج (ي)** المعطيات التاريخية من الوثائق .....(3 ن)

أ ـ من الوثيقة رقم (1) حدد الدول المتنافسة حول المغرب، ودوافع ذلك التنافس؛

ب ـ من الوثيقة رقم (2) طبيعة الضغط الامبريالي الممارس على المغرب، ونتائجه؛

ج ـ من الوثيقة رقم (3) الاصلاحات المغربية في عهد الحسن الأول؛

4- **ركب (ي)** الفكرة الأساس للوثائق الأربع.....(2 ن)

5- **أكتب (ي)** – اعتمادا على الوثيقة رقم (4) وتعلماتك – فقرة مركزة توضح (ين) فيها عوامل محدودية الاصلاحات بالمغرب خلال القرن 19م .....(2 ن)

مادة الجغرافيا: الموضوع المقالي (10ن)

أكتب في أحد الموضوعين المقاليين التاليين حسب اختيارك

❖ الموضوع الاختياري الأول:

يعاني المغرب على غرار بلدان العالم العربي من مشاكل بيئية متعددة على رأسها مشكل الماء، مما يستدعي اتخاذ اجراءات مختلفة لتجاوز هذا المشكل.

أكتب (ي) موضوعا مقاليا تبرز (ين) فيه:

- مظاهر مشكل الماء في المغرب وباقي بلدان العالم العربي؛
- العوامل المفسرة لهذا المشكل في المغرب وباقي بلدان العالم العربي؛
- الاجراءات المتخذة لتدبير الموارد المائية بالمغرب وباقي بلدان العالم العربي.

❖ الموضوع الاختياري الثاني:

تعاني المدن المغربية من مشاكل وتحديات متعددة استدعت التدخل لمعالجتها.

أكتب (ي) موضوعا مقاليا تبرز (ين) فيه ما يأتي:

- مظاهر الأزمة الاقتصادية والاجتماعية للمدن المغربية؛
- العوامل المفسرة لهذه الأزمة؛
- دور سياسة إعداد التراب الوطني في معالجة الأزمة الاقتصادية والاجتماعية للمدن المغربية.

الامتحان الجهوي الموحد لنيل شهادة البكالوريا - الدورة العادية يونيو 2019 -

المملكة المغربية
وزارة التربية الوطنية والتكوين المهني والتعليم العالي والبحث العلمي
الأكاديمية الجهوية للتربية والتكوين لجهة الدار البيضاء - سطات

الشعبة أو المسلك:	العلوم التجريبية والرياضية – العلوم الشرعية – علوم الاقتصاد* والتدبير	مدة الإنجاز:	2س
المادة:	التاريخ والجغرافيا	المعامل:	2 -3*
		المستوى:	الأولى

الموضوع

- **مادة الجغرافيا: الاشتغال بوثائق 10/10**

اقرأ (ي) بتمعن الوثائق الآتية من أجل إنجاز المطلوب.

الوثيقة 1: إنتاج بعض الموارد الطاقية واستهلاكها في الولايات المتحدة الأمريكية بمليون طن(2017).

الموارد الطاقية	الإنتاج	المرتبة العالمية	الاستهلاك	المرتبة العالمية
الفحم	813	2	396	2
البترول	567	2	852	1
الغاز الطبيعي	74	1	714	1

(تاريخ الاطلاع: 2019/03/25) (بتصرف) http:// perspective. usherbrooke.ca

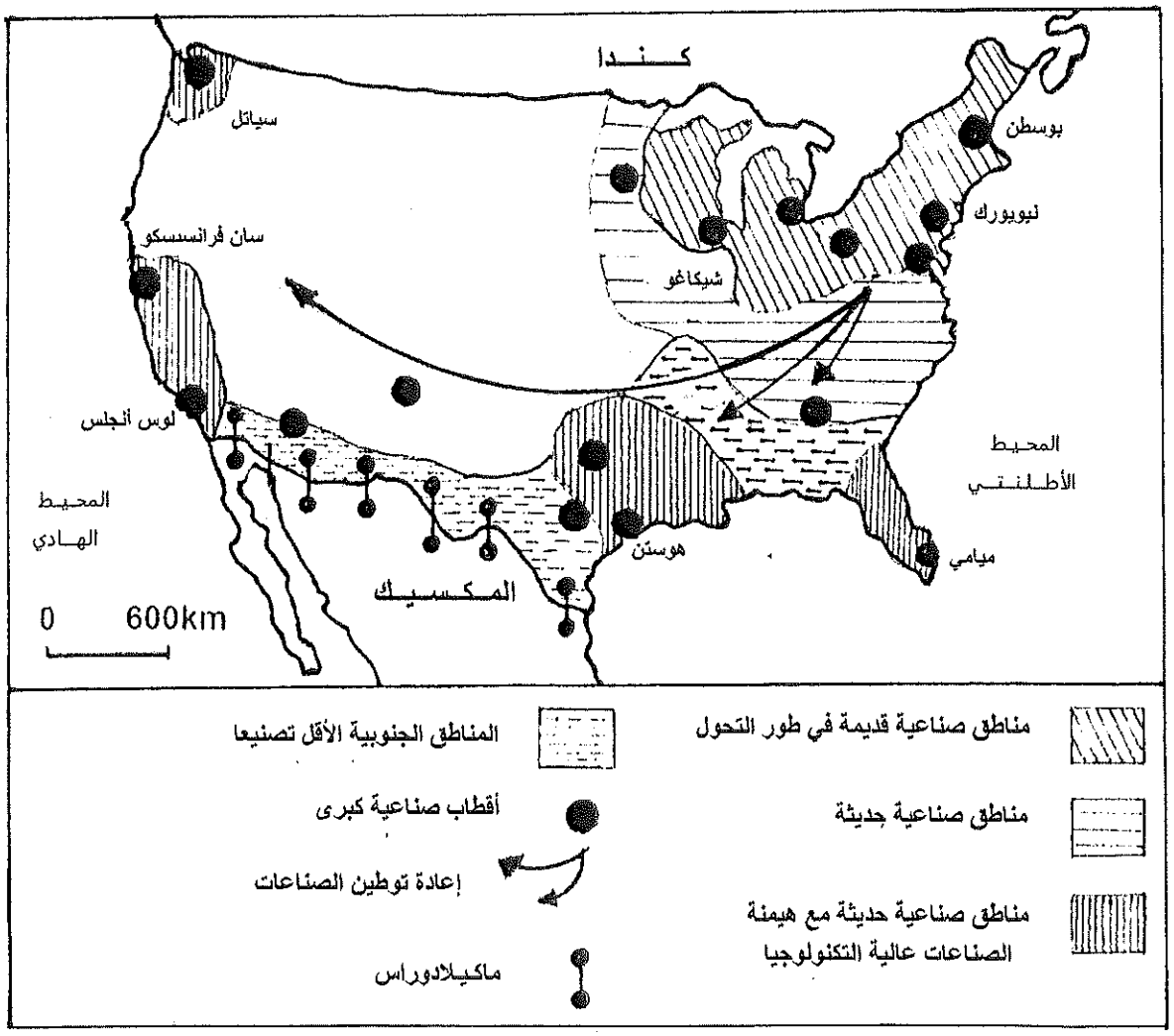

الوثيقة 2: خريطة المناطق الصناعية في الولايات المتحدة الأمريكية.

الوثيقة 3: تطور الاستثمارات الخارجية داخل الولايات المتحدة الأمريكية والصين (بمليار دولار).

	2005	2006	2007	2008	2009	2010	2011	2012	2013	2014	2015
الولايات المتحدة الأمريكية	105	237	216	306	144	198	226	227	211	107	380
الصين	72	7	83	108	95	115	124	121	124	128	136

Images économiques du Monde, 2017, p. 72

الوثيقة4:

" شهدت الصناعة في الولايات المتحدة الأمريكية تراجعا كبيرا، إذ انخفضت مساهمة القطاع الصناعي في الناتج الداخلي الخام إلى 12,2% سنة 2015، وفقدت حوالي ثمانية ملايين منصب شغل بين 1979 و2011. ورغم الانتعاش الظرفي الذي عرفته الصناعة بين 2010 - 2012، حيث تجاوز الإنتاج الصناعي في نهاية عام 2014 مستوى ما قبل أزمة 2008، فقد تأزم القطاع الصناعي، مرة أخرى سنة 2016، بفقدان ما يقارب 80 ألف منصب شغل في سنة واحدة... وخلال الحملة الانتخابية في المنطقة الصناعية للبحيرات الكبرى، التي تعتمد أساسا على الصناعة الثقيلة وصناعة السيارات، ركز المرشح الجمهوري "دونالد ترامب" على المنافسة الشرسة التي تواجه الصناعة الأمريكية بعد دخول اتفاقية التبادل الحر لمجموعة أمريكا الشمالية حيز التنفيذ سنة 1994، مما أدى إلى نزوح جزء من الصناعة نحو المكسيك التي تنخفض فيها كلفة الإنتاج... ثم الصعود القوي للاقتصاد الصيني، والذي ترتب عنه تضاعف العجز التجاري على مستوى البضائع المصنعة مقارنة مع الصين ب 31 مرة بين 1990 و2013، مما يمثل أكثر من ثلثي العجز الصناعي الأمريكي."

Thibaut Bidet Mayer et Philippe Frocrain ,Où va l'industrie américaine ? Les Synthèses de La Fabrique, Numéro 11 - Janvier 2017, Paris, p2

(بتصرف)

1- حول (ي) معطيات إنتاج واستهلاك الطاقة (الوثيقة1) إلى مبيان بالأعمدة؛ (3ن)

2- صف (ي) خصائص إنتاج واستهلاك الطاقة بالولايات المتحدة الأمريكية انطلاقا من الوثيقة1، والمبيان المنجز؛ (1ن)

3- انطلاقا من الوثائق 2، 3و4:

ا- قارن(ي) تطور الاستثمارات في كل من الولايات المتحدة والصين (الوثيقة3)؛ (2,5ن)

ب - صف(ي)، توزيع المناطق الصناعية الأمريكية (الوثيقة2)، ثم فسر (ي) ذلك بالاعتماد على الوثيقتين3و4، وعلى مكتسباتك؛

4- انطلاقا من الوثيقة 4، استخلص(ي) وضعية الصناعة الأمريكية، ثم علل(ي) إجابتك؛ (1.5ن)

5- اكتب(ي) فقرة، تبرز(ين) من خلالها العوامل التنظيمية المفسرة لقوة الاقتصاد الصيني. (2ن)

- **مادة التاريخ: الموضوع المقالي10/10**

اكتب(ي)، حسب اختيارك، في واحد من الموضوعين الآتيين:

الموضوع الأول:

شهد العالم الرأسمالي خلال القرن التاسع عشر عدة تحولات أدت إلى احتدام التنافس بين الدول الإمبريالية.

اكتب(ي) موضوعا مقاليا تحلل(ين) فيه العناصر التالية:

* مظاهر التحولات في القطاعين الصناعي والمالي؛
* وسائل التنافس الإمبريالي؛

الموضوع الثاني:

أثرت الحرب العالمية الأولى على الأوضاع العامة في أوربا وباقي العالم، مما ساعد على قيام أنظمة ديكتاتورية قادت العالم إلى حرب عالمية ثانية.

اكتب(ي) موضوعا مقاليا تحلل(ين) فيه العناصر التالية:

* النتائج الاقتصادية والاجتماعية والسياسية للحرب العالمية الأولى؛
* أسباب الحرب العالمية الثانية؛

الامتحان الجهوي الموحد لنيل شهادة البكالوريا
- الدورة العادية يونيو 2019 -

المملكة المغربية
وزارة التربية الوطنية والتكوين المهني والتعليم العالي والبحث العلمي
الأكاديمية الجهوية للتربية والتكوين لجهة الدار البيضاء - سطات

الشعبة أو المسلك	العلوم التجريبية والرياضية – العلوم الشرعية – علوم الاقتصاد* والتدبير	مدة الإنجاز:	2س
المادة:	التاريخ والجغرافيا	المعامل:	2 -3*
		المستوى:	الأولى

عناصر الإجابة وسلم التنقيط

عناصر الإجابة	سلم التنقيط
• مادة الجغرافيا: الاشتغال بوثائق 10/10	
1- تحويل معطيات إنتاج واستهلاك الطاقة (الوثيقة1) إلى مبيان بالأعمدة محترما معايير الإنجاز الآتية:	3ن
- دقة الإنجاز: اختيار وتطبيق مقياس مناسب؛ رسم عمود الإنتاج إلى جانب عمود الاستهلاك لكل مورد طاقي؛ فصل عمودي كل مورد طاقي عن عمودي الموارد الأخرى؛ التمييز برموز أو ألوان بين أعمدة الإنتاج وأعمدة الاستهلاك.	(2ن)
- عناصر المبيان وجماليته: العنوان؛ المقياس؛ المفتاح؛ جمالية المبيان.	(1ن)
2- وصف خصائص إنتاج واستهلاك الطاقة بالولايات المتحدة الأمريكية، انطلاقا من المبيان المنجز والوثيقة 1:	1ن
- أهمية إنتاج الطاقة واستهلاكها (احتلال مراتب متقدمة عالميا)؛	
- حجم استهلاك البترول والغاز الطبيعي يفوق حجم إنتاجهما مقارنة بالفحم الحجري.	
3- انطلاقا من الوثائق 2،3و4:	2,5ن
ا - مقارنة تطور الاستثمارات الخارجية في كل من الولايات المتحدة والصين (الوثيقة3):	
- حجم الاستثمارات الخارجية في الولايات المتحدة الأمريكية يفوق حجم نظيرتها في الصين؛	(0,75ن)
- تذبذب في وتيرة تطور الاستثمارات الخارجية بالبلدين (انخفاض كبير سنة 2009)؛	
- أهمية تطور الاستثمارات في الولايات المتحدة (تضاعفها بثلاث مرات بين 2005 و2015، مقابل ما يقارب مرتين في الصين).	
ب - وصف توزيع المناطق الصناعية الأمريكية (الوثيقة2):	
- وجود مناطق صناعية قديمة في طور التحول(الشمال الشرقي)؛	(1ن)
- مناطق صناعية حديثة (الشرق، منطقة شيكاغو الممتدة إلى الحدود مع كندا)؛	
- إعادة توطين الصناعات الحديثة في اتجاه الجنوب والغرب (صناعات عالية التكنولوجيا)؛	
- امتداد منطقة صناعية على طول الحدود مع المكسيك (ماكيلادوراس).	
ج - التفسير، انطلاقا من الوثيقتين3و4 ومن المكتسبات:	
- ارتباط المناطق الصناعية القديمة بمصادر الثروات الطبيعية...	(0,75ن)
- توظيف جزء من الاستثمارات الخارجية في المناطق المستقطبة للصناعات الحديثة والعالية التكنولوجيا...	
- نزوح جزء من الصناعة نحو المكسيك لانخفاض كلفة الإنتاج...	
4- استخلاص وضعية الصناعة الأمريكية، ثم تعليلها انطلاقا من الوثيقة 4:	1.5ن
ا - وضعية الصناعة الأمريكية: انخفاض مساهمة الصناعة في الناتج الداخلي الخام؛ تراجع عدد العاملين بالقطاع الصناعي؛ تفاقم العجز التجاري على مستوى البضائع المصنعة.	(0,75ن)
ب - التعليل: المنافسة الخارجية (الصين، المكسيك)...	(0,75ن)
5- كتابة فقرة تبرز فيها العوامل التنظيمية المفسرة لقوة الاقتصاد الصيني: مرور التنظيم الاقتصادي بمرحلتين:	2ن
- مرحلة البناء الاشتراكي (ماو تسي تونغ 1949-1976): التأميم، إعادة تنظيم الفلاحة، إعطاء الأولوية للصناعات الأساسية والتجهيزية وإنجاز الأشغال الكبرى؛...	(1ن)
- مرحلة الانفتاح على العالم الرأسمالي(دينغ كسياو بينغ) منذ 1978: تفكيك الكومونات الشعبية، تشجيع الملكية الخاصة، تخفيف احتكار الدولة للنشاط الاقتصادي، تشجيع المبادلات الخارجية واستقطاب الاستثمارات الأجنبية ...	(1ن)

المادة: التاريخ والجغرافيا | عناصر الإجابة وسلم التنقيط

عناصر الإجابة	سلم التنقيط
ثانيا ـ مادة التاريخ: الموضوع المقالي10/10	
الموضوع الأول:	
يقوم إنجاز المترشح (ة) في هذا الموضوع بناء على ثلاثة مستويات:	
***المستوى الأول: الجانب المنهجي. (2ن)**	
ـ مقدمة مناسبة: تأطير الموضوع زمنيا ومجاليا وموضوعاتيا، وطرح أسئلة مناسبة لمعالجة الموضوع؛	(1 ن)
ـ تصميم مناسب: تقسيم العرض إلى فقرات يحكمها منطق مستمد من الأسئلة المطروحة في المقدمة؛	(0,5 ن)
ـ خاتمة مناسبة: استخلاص عام مع فتح الموضوع على امتدادات تاريخية.	(0,5 ن)
***المستوى الثاني: الجانب المعرفي: (7ن)**	
1- مظاهر التحولات في القطاعين الصناعي والمالي:	(3ن) توزع كالآتي:
ا- مظاهر التحولات في القطاع الصناعي:	
- ازدهار بعض الصناعات(الفولاذ، الصلب...)؛	(1,5 ن)
- تزايد إنتاج واستهلاك الطاقة؛	
- تنامي حجم و قيمة الصادرات الصناعية الأوربية نحو الخارج.	
ب ـ مظاهر التحولات في القطاع المالي:	
- تراكم الرأسمال عن طريق التجارة بعيدة المدى؛	(1,5 ن)
- تطور الأبناك والمعاملات التجارية وارتفاع الاستثمارات؛	
- التركيز الرأسمالي المالي و تطور النظام البنكي والبورصة.	
2- وسائل التنافس الإمبريالي :	(4ن) توزع كالآتي:
ا ـ التحالفات: *التحالف الألماني-النمساوي 1879 لضمان أمن ألمانيا من أي هجوم ... * التحالف الثلاثي الألماني-النمساوي-الإيطالي 1882: حلف دفاعي ضد أي هجوم خارجي... * الاتفاق الفرنسي- الروسي 1892: للدفاع عن حدود الدولتين...	(1 ن)
ب ـ الاتفاقيات: * الاتفاق الفرنسي- الإيطالي: حول مناطق النفوذ بالمغرب وليبيا؛ * الاتفاق الودي الفرنسي-الإنجليزي 1904: حول مناطق النفوذ بالمغرب ومصر؛ *الاتفاق الفرنسي-الألماني 1911 تسوية التنافس بتنازل فرنسا عن جزء من الكونغو لألمانيا بعد أزمة أكادير؛	(1 ن)
ج ـ المؤتمرات: * مؤتمر برلين 1878: اقتطاع مناطق من الإمبراطورية العثمانية لفائدة روسيا والنمسا واستيلاء إنجلترا على قبرص... * مؤتمر مدريد 1880: تعزيز الحماية القنصلية بالمغرب، إعطاء حق الملكية للأجانب...	(1 ن)
***مؤتمر برلين 1884- 1885: تقسيم القارة الإفريقية بين الدول الأوربية، تنظيم الملاحة بحوض الكونغو...**	
*** مؤتمر الجزيرة الخضراء 1906: إنشاء بنك مخزني بالمغرب، تكوين شرطة فرنسية وإسبانية بالموانئ المغربية؛**	
د ـ السباق نحو التسلح: * تعميم الخدمة العسكرية والزيادة في عدد الجيوش؛ * تطوير الأسلحة والتنافس في التسلح البري والبحري وخاصة بين ألمانيا وإنجلترا وفرنسا؛	(1 ن)
***المستوى الثالث ـ الجانب الشكلي:**	1ن
ـ لغة سليمة، خط واضح ومقروء، شكل مقبول في تقديم المنتوج.	

المادة: التاريخ والجغرافيا | عناصر الإجابة وسلم التنقيط

عناصر الإجابة	سلم التنقيط
ثانيا ـ مادة التاريخ: الموضوع المقالي10/10 (تتمة)	
الموضوع الثاني:	
يقوم إنجاز المترشح (ة) في هذا الموضوع بناء على ثلاثة مستويات:	
***المستوى الأول: الجانب المنهجي. (2ن)**	
ـ مقدمة مناسبة: تأطير الموضوع زمنيا ومجاليا وموضوعاتيا، وطرح أسئلة مناسبة لمعالجة الموضوع؛	(1ن)
ـ تصميم مناسب: تقسيم العرض إلى فقرات يحكمها منطق مستمد من الأسئلة المطروحة في المقدمة؛	(0,5ن)
ـ خاتمة مناسبة: استخلاص عام مع فتح الموضوع على امتدادات تاريخية.	(0,5ن)
***المستوى الثاني: الجانب المعرفي: (7ن)**	
1 ـ النتائج الاقتصادية والاجتماعية والسياسية للحرب العالمية الأولى:	(3ن) نقطة واحدة لكل صنف من النتائج
ا ـ النتائج الاقتصادية: تراجع الإنتاج الاقتصادي؛ فقدان أوربا لمكانتها الاقتصادية العالمية...	
ب ـ النتائج الاجتماعية: ارتفاع عدد الضحايا في صفوف الفئات النشيطة والقادرة على الإنجاب والعمل ...	
ج ـ النتائج السياسية: عقد معاهدات السلام وانعكاساتها على الأوضاع السياسية الدولية (تغيير الخريطة السياسية لأوربا ...)؛ تأسيس عصبة الأمم...	
2- أسباب الحرب العالمية الثانية:	(4ن) توزع كالآتي
ا ـ مخلفات معاهدات الصلح: فرض معاهدات من طرف الدول المنتصرة في الحرب العالمية الأولى على الدول المنهزمة، تضمنت شروطا قاسية أبرزها معاهدة فرساي ضد ألمانيا...	(1ن)
ب ـ الأزمة الاقتصادية لسنة 1929: ـ دور مخلفات الأزمة الاقتصادية في تقلص المبادلات التجارية ونهج السياسات الحمائية. ـ نهج الدول المتضررة من الأزمة للسياسة التوسعية؛	(1ن)
ج ـ السياسة التوسعية وعجز عصبة الأمم:	
ـ انسحاب الأنظمة الديكتاتورية من عصبة الأمم ونهجها لسياسات توسعية في إطار تحقيق المجال الحيوي:	(2ن)
+ التوسع الياباني في منشوريا وباقي الصين؛	
+ التوسع الإيطالي في إثيوبيا؛	
+ التوسع الألماني في أوربا: النمسا، تشيكوسلوفاكيا، بولونيا؛	
ـ عجز عصبة الأمم عن الوقوف في وجه السياسات التوسعية للأنظمة الديكتاتورية.	
***المستوى الثالث: الجانب الشكلي:**	1ن
ـ لغة سليمة، خط واضح و مقروء؛ شكل مقبول في تقديم المنتوج.	

الامتحان الجهوي الموحد للبكالوريا
السنة الأولى من سلك الباكالوريا
الدورة العادية 2018
الموضوع

المملكة المغربية
وزارة التربية الوطنية والتكوين المهني والتعليم العالي والبحث العلمي
الأكاديمية الجهوية للتربية والتكوين جهة درعة تافيلالت

المادة : التاريخ و الجغرافيا	مدة الإنجاز	2س
الشعبة والمسلك: العلوم التجريبية والرياضية والشرعية بالتعليم الأصيل –العلوم الاقتصادية والتدبير*		المعامل : 2.- 3*

(مترشحون ممدرسون)

✸ **مادة الجغرافيا:** (10ن) **الاشتغال على الوثائق**

اقرأ (ي) الوثائق الثلاث بتمعن وأنجز(ي) المطلوب:

الوثيقة 1:

تطور نسبة (%) مستخدمي الانترنيت من إجمالي السكان في المغرب سنة 2015

السنة	2007	2009	2011	2013	2015
النسبة المئوية %	%22	%41	%46	% 56	% 57

تاريخ الاطلاع 2018/04/02 المصدر : ar.knoema.com

الوثيقة 2:

" في عام 2008 أطلق المغرب الخطة الوطنية للطاقة المتجددة، وهو ينفذ حاليا برنامجا يعتبر الأكثر طموحا في منطقة الشرق الأوسط و شمال أفريقيا، إذ يستهدف إنتاج 42% من إجمالي الطاقة بحلول سنة 2020 وصولا إلى 52% سنة 2030، ومن مزايا المشروع المغربي للطاقة الشمسية أنه سيمكن البلاد من اقتصاد 2.5 مليون طن من المحروقات، و تجنب انبعاث 3,7 مليون طن من ثاني أكسيد الكربون، وسيؤدي استغلال أشعة الشمس الوفيرة في توليد الطاقة إلى تجنب تقلبات تكاليف الاستيراد وإتاحة إمكانية تصدير الطاقة الخضراء للدول المجاورة ".

المصدر : مجلة البيئة و التنمية ، العدد 218 ، مايو – يونيو 2016 ، ص 25.

الوثيقة 3:

" يتحقق نظام التغطية الصحية الذي أقره القانون رقم 00- 65 بمثابة مدونة التغطية الصحية الأساسية من خلال نظامين إثنين هما: نظام التأمين الإجباري الأساسي عن المرض، ونظام المساعدة الطبية (راميد). يقوم النظام الأول على مبادئ و تقنيات التأمين الاجتماعي لفائدة الأشخاص الذين يزاولون نشاطا مُدِراً للربح، و أصحاب المعاشات، وقدماء المحاربين وأعضاء جيش التحرير والطلبة، أما النظام الثاني (راميد)، فيقوم على مبادئ المساعدة الاجتماعية والتضامن الوطني لفائدة الفئات المحرومة، و هناك اليوم أكثر من تسعة ملايين شخص مسجلين في هذا النظام، أي أكثر من 3.4 مليون أسرة " .

المصدر : تقرير المجلس الاقتصادي و الاجتماعي و البيئي " تنمية العالم القروي، التحديات و الآفاق" إحالة ذاتية رقم 29-2017، ص45.

المطلوب :

1- حول (ي) معطيات الوثيقة 1 إلى مبيان بالمنحنى: (3ن)

2- انطلاقا من المبيان الذي أنجزته صف (ي) تطور نسبة مستخدمي الانترنيت بالمغرب . (1ن)

3- استخرج(ي) من الوثيقة 2 أهداف الخطة الوطنية للطاقة المتجددة بالمغرب . (2ن)

4- بين (ي) من خلال الوثيقة 3 المبادرة التي اتخذها المغرب لتطوير قطاع الصحة، مبرزا(ة) آثارها الاجتماعية . (2ن)

5- رغم المجهودات التي يبذلها المغرب في مجال التنمية البشرية، فإنه لا زال يواجه عدة إكراهات و تحديات في هذا المجال. اكتب (ي) فقرة مركزة تبرز(ين) فيها الاكراهات والتحديات الاجتماعية . (2ن)

✸ **مادة التاريخ :** (10ن) **موضوع مقالي**

أكتب (ي) في أحد الموضوعين من اختيارك

◆ الموضوع الاول :

عرفت أوربا الغربية خلال القرن 19 تحولات اقتصادية، انعكست على الجوانب الاجتماعية و الفكرية .

اكتب (ي) موضوعا مقاليا تبرز(ين) فيه :

- التحولات التي عرفها الميدانان الفلاحي و الصناعي بأوربا الغربية خلال القرن 19 .
- الانعكاسات الاجتماعية و الفكرية لهذه التحولات بأوربا الغربية خلال القرن 19.

◆ الموضوع الثاني :

" فيما عصبة الأمم تعاني من أزمة ضعفها ، وصل هتلر إلى الحكم في ألمانيا ، وما انفك يصرح بعزمه على التنكر لمعاهدة فرساي بغية تبديل الحدود التي رسمتها لألمانيا ، و التخلص من الاعتراف غير المباشر بهذه الحدود في مؤتمر لوكارنو".

لبيب عبد الساتر ، أحداث القرن العشرين منذ 1919 " دار المشرق ،بيروت 1979 ، ص 83.

استئناسا بالوثيقة أعلاه، اكتب (ي) موضوعا مقاليا تبرز (ين) فيه ما يلي :

- أسباب الحرب العالمية الثانية ؛
- المخلفات السياسية لهذه الحرب .

الامتحان الجهوي الموحد للبكالوريا
السنة الأولى من سلك الباكالوريا
الدورة العادية 2018
عناصر الاجابة

المملكة المغربية
وزارة التربية الوطنية والتكوين المهني والتعليم العالي والبحث العلمي
الأكاديمية الجهوية للتربية والتكوين جهة درعة تافيلالت

المادة : التاريخ و الجغرافيا	مدة الإنجاز	2س
الشعبة والمسلك: العلوم التجريبية و الرياضية و الشرعية بالتعليم الأصيل – العلوم الاقتصادية و التدبير		المعامل : 2– 3*

❖ **مادة الجغرافيا** : (10ن) الاشتغال على الوثائق

1/ إنجاز مبيان بالمنحنى . 3ن

2/ الوصف : ارتفاع في نسبة مستخدمي الانترنيت بالمغرب (مع استحضار مؤشرات كمية دالة و معبرة). 1ن

3/ الاستخراج من الوثيقة 2 أهداف الخطة الوطنية للطاقة المتجددة بالمغرب : 2ن

- إنتاج 42% من إجمالي الطاقة بحلول سنة 2020 وصولا إلى 52% سنة 2030 ؛
- تمكين البلاد من اقتصاد 2.5 مليون طن من المحروقات ؛
- تجنب انبعاث 3,7 مليون طن من ثاني أكسيد الكربون ؛
- استغلال أشعة الشمس الوفيرة في توليد الطاقة ؛
- تجنب تقلبات تكاليف الاستيراد ؛
- إتاحة إمكانية تصدير الطاقة الخضراء للدول المجاورة .

4/ تبيان من خلال الوثيقة 3 المبادرة التي اتخذها المغرب لتطوير قطاع الصحة ، وإبراز آثارها الاجتماعية . 2ن

- إقرار نظام التغطية الصحية من خلال نظامين اثنين ؛

- الأول نظام التامين الإجباري الأساسي عن المرض ويهم التأمين الاجتماعي لفائدة الأشخاص الذين يزاولون نشاطا مُدِراً للربح ، و أصحاب المعاشات ، وقدماء المحاربين وأعضاء جيش التحرير و الطلبة

- الثاني نظام المساعدة الطبية (راميد)، يقوم على مبادئ المساعدة الاجتماعية والتضامن الوطني لفائدة الفئات المحرومة ؛

- الآثار: توفير التغطية الصحية لأكثر من تسعة ملايين شخص مسجلين في هذا النظام، أي أكثر من 3.4 مليون أسرة.

5/ التحديات و الإكراهات : 2ن

- ارتفاع نسب الفقر و البطالة ؛
- استمرار تفشي الأمية خاصة في صفوف النساء بالعالم القروي ؛
- هشاشة الأوضاع الاجتماعية : تدني الدخل ، تدهور مستوى المعيشة ؛
- ضعف خدمات التمدرس ، الصحة و التطبيب ... .

❖ **مادة التاريخ** : (10ن) **موضوع مقالي**

◆ الموضوع الأول:

- الجانب المنهجي: مقدمة مناسبة + وضوح ومنطقية التصميم + خاتمة مناسبة . 2ن
- العرض :انتقاء و صحة وتنوع المعلومات التاريخية : 7نقط ، توزع كالآتي :

✓ التحولات الاقتصادية في الميدانين الفلاحي و الصناعي بأوربا خلال القرن 19: 4ن

- التحولات في الميدان الفلاحي :

- الانتقال من فلاحة تقليدية الى فلاحة عصرية
- استعمال تقنيات جديدة في الإنتاج (استعمال الآلات ...).
- اعتماد أساليب فلاحية جديدة (تنوع وانتقاء المنتجات الزراعية و سلالات الماشية، نظام التناوب الزراعي، تسييج الأراضي ...).
- تحسن الإنتاج وارتفاع المردودية.

- ظهور فلاحة رأسمالية مرتبطة بالصناعة و التجارة .

- التحولات في الميدان الصناعي :
  - تطور وسائل الإنتاج (ظهور المصانع عوض المانيفاكتورات واستعمال الآلات ...).
  - ظهور مصادر جديدة للطاقة .
  - تزايد الاستثمار في فروع صناعات جديدة ومتطورة .
  - تنوع و تزايد حجم الإنتاج .

✓ الانعكاسات الاجتماعية و الفكرية الناتجة عن التحولات الاقتصادية بأوربا الغربية خلال القرن 19 . 3ن

- الانعكاسات الاجتماعية :
  - نمو ديموغرافي سريع نتيجة تحسن المستويين المعيشي و الصحي .... .
  - ارتفاع عدد سكان المدن على حساب القرى نتيجة الهجرة ، ظهور مدن صناعية كبرى...
  - تحول في تركيبة المجتمع الأوربي و ظهور طبقتين : بورجوازية (مالكة وسائل الإنتاج) و بروليتاريا أوضاعها مزرية (انخفاض الأجور ، طول ساعات العمل ، تشغيل النساء و الأطفال....) .
- الانعكاسات الفكرية :
  - بروز الفكر الاشتراكي : هدفه إقامة مجتمع اشتراكي كرد فعل ضد الرأسمالية ، (وضم الاشتراكية العلمية و الاشتراكية الطوباوية و الاشتراكية الفوضوية).
  - تطور الحركة العمالية ونشاة النقابات .
  - تحقيق مجموعة من المطالب مرتبطة بقانون الشغل (تحديد ساعات العمل و خفضها ، تحسين الأجور ، الاحتفال بعيد الشغل ...) .

الجانب الشكلي : التعبير التاريخي + سلامة اللغة + شكل التقديم . 1ن

****

◆ <u>الموضوع الثاني :</u> 2ن

- الجانب المنهجي: مقدمة مناسبة + وضوح ومنطقية التصميم + خاتمة مناسبة .
- العرض :انتقاء و صحة وتنوع المعلومات التاريخية : 7نقط ، توزع كالآتي :

✍ الأسباب غير المباشرة : 3ن

- مخلفات الحرب العالمية الأولى : معاهدات الصلح 1919خاصة فرساي .
- انعكاسات أزمة 1929 : تدهور أوضاع أوربا الاقتصادية ، ضعف الأنظمة الديموقراطية ، ظهور أنظمة دكتاتورية .
- ضعف عصبة الأمم : عدم قدرتها على حماية السلم العالمي وردع الأنظمة الدكتاتورية
- السياسة التوسعية لكل من ايطاليا و ألمانيا و اليابان : احتلال منشوريا من طرف اليابان احتلال الحبشة من طرف ايطاليا اجتياح هتلر للنمسا و تشيكوسلوفاكيا ، و خرق معاهدات الصلح .
- خلق أحلاف عسكرية (محور برلين – طوكيو – روما) بين ألمانيا و ايطاليا و اليابان . 1ن

✍ السبب المباشر : هجوم هتلر على بولونيا .

✍ المخلفات السياسية للحرب العالمية الثانية : 3ن

- تقسيم ألمانيا لصالح كل من فرنسا و انجلترا و الولايات المتحدة الأمريكية والاتحاد السوفياتي.
- تغيير الخريطة السياسية والترابية لأوربا .
- توسع الاتحاد السوفياتي على حساب أوربا الشرقية.
- انتقال موازين القوى على الصعيد العالمي لصالح الولايات المتحدة الأمريكية والاتحاد السوفياتي.
- تأسيس هيئة الأمم المتحدة .

الجانب الشكلي : التعبير التاريخي + سلامة اللغة + شكل التقديم 1ن

C : RS 26

الأكاديمية الجهوية للتربية والتكوين
مراكش ـ آسفي
المركز الجهوي للامتحانات

الامتحان الجهوي الموحد لامتحانات البكالوريا
(الدورة العادية : يونيو 2017)
ـ الموضوع ـ

☛ خاص بالمترشحين الممدرسين ☚

المستوى	الشعب أو المسالك	المادة	المعامل	مدة الإنجاز
1 من سلك البكالوريا	مسلك العلوم الشرعية شعبة العلوم التجريبية شعبة العلوم الرياضية شعبة علوم الاقتصاد والتدبير	التاريخ والجغرافيا	مسلك العلوم الشرعية : 2 شعبة العلوم التجريبية : 2 شعبة العلوم الرياضية : 2 شعبة علوم الاقتصاد والتدبير : 3	ساعتان 2

ستقوم كفاياتك في مادتي التاريخ والجغرافيا وفقا لما تدربت عليه خلال الوحدات الدراسية المقررة.

****

أولا ـ الوضعية الاختبارية في الجغرافيا:(الاشتغال بالوثائق:10نقط)

تمعن(ي) جيدا في الوثائق الآتية ثم أجب(ي) على المطلوب.

الوثيقة 1: مساهمة القطاعات الاقتصادية في الناتج الداخلي الإجمالي بالصين والولايات المتحدة الأمريكية سنة 2016 (%).

الدول / القطاعات	الصـــيـن	الولايات المتحدة الأمريكية
القطاع الأول	10	1.1
القطاع الثاني	43.9	19.4
القطاع الثالث	46.1	79.5

- https://fr.wikipédia.org/wiki/Economie-des Etats- unis.
- https://fr.wikipédia.org/wiki/Economie-de-la République_populaire_de_chine

.

الوثيقة 2 : نسبة نمو الناتج الداخلي الإجمالي بالصين و الولايات المتحدة الأمريكية من 2011 إلى 2015 (%) .

السنوات / الدول	2011	2012	2013	2014	2015
الصين	9.5	7.8	7.7	7.3	6.9
الولايات المتحدة الأمريكية	1.6	2.3	2.2	1.4	2.4

Source : FMI - World Economic Outlook Database - 2016.

الوثيقة 3 :

"... عمدت الدولة (في الصين) إلى تنفيذ إصلاحات تدريجية ، و بهدف جذب الاستثمار الأجنبي المباشر و خلق فرص العمل و تشجيع الصادرات ، أنشأت مناطق اقتصادية خاصة أكثرها في المناطق غير المكتظة بالسكان ، وفي نفس الوقت عززت الصين كفاءات عمالها وشركاتها. وكانت الصين مابين عامي 1993 و 1996 بالفعل مقصدا لأكثر من 10% من حركة الاستثمار الأجنبي المباشر في جميع أنحاء العالم . و بحلول عام 2011 أتمت عشرة أعوام من العضوية في منظمة التجارة العالمية ، و تفوقت على ألمانيا و حلت محلها في الرتبة الثانية في تصدير السلع و الخدمات في العالم ..."

تقرير التنمية البشرية 2013، نهضة الجنوب : تقدم بشري في عالم متنوع ، ص 77.

الوثيقة4:

" أمريكا إمبراطورية سلاحها الثروة ؛ إمبراطورية بُنيت على النجاح الاقتصادي و الفكر و التطبيق الذين عززا ذلك النجاح ...ويتمتع البلد على الدوام بأراضي شاسعة تميزت بتنوعها وخصوبتها إلى جانب وفرة الموارد الطبيعية وكفاءة الموارد البشرية ... الولايات المتحدة الأمريكية هي القوة العظمى الوحيدة التي تطل بسواحلها على المحيط الأطلسي و المحيط الهادي معا ، كما تمتد أراضيها على مناطق مناخية قطبية و معتدلة ومدارية ... و اعتبرت على مر القرون أرض الفرص ...و أكثرها حبا للتجارة ...فقد أضحى الاقتصاد الأمريكي طوال ما يقرب من أربعة عقود على نشأته واحدا من عجائب العالم الحديث ومرتكزا أساسيا للنهضة التي يشهدها عالم اليوم ".

جوردن جون ستيل :إمبراطورية الثروة ، التاريخ الملحمي للقوة الاقتصادية الأمريكية ، ترجمة محمد مجد الدين باكير ، سلسلة عالم المعرفة ، الكويت، عدد 357 الجزء 1 ، نونبر 2008 ، صص 9-11

الأسئلة :

1 – حول(ي) المعطيات الواردة في الوثيقة 1 إلى مبيان بالأعمدة.....(3ن)

2 – قارن(ي) من خلال المبيان المنجز بين مساهمة القطاعات الاقتصادية في الناتج الداخلي الإجمالي بكل من الصين والولايات المتحدة الأمريكية.....(1ن)

3 – استخرج(ي) من الوثائق ما يأتي:.....(2ن)

أ - من الوثيقة2: وثيرة تطور نمو الناتج الداخلي الإجمالي بكل من الصين و الولايات المتحدة الأمريكية .

ب - من الوثيقة3: التدابير التي اتخذتها الصين لتحقيق نموها الاقتصادي .

4 – استخلص(ي) انطلاقا من الوثيقة4،ومن مكتسباتك ، العوامل المفسرة للقوة الاقتصادية الأمريكية .....(2ن)

5 - ا كتب (ي) فقرة تبرز(ين) فيها،أهم مشاكل وتحديات الولايات المتحدة الأمريكية والصين..... (2ن)

****

ثانيا - الوضعية الاختبارية في التاريخ:(إنتاج مقال:10نقط) .

<u>اكتب(ي) في أحد الموضوعين الآتيين حسب اختيارك :</u>

- **الموضوع الأول:**

تعرض المغرب خلال فترة ما بين الحربين لاستغلال استعماري، كانت له آثار اقتصادية و اجتماعية ؛ غير أن عدة عوامل ، ساهمت منذ الأربعينات في انتقال الحركة الوطنية من المطالبة بالإصلاحات إلى المطالبة بالاستقلال .

اكتب(ي) موضوعا مقاليا تبرز(ين) فيه :

- مظاهر الاستغلال الاستعماري للمغرب و آثاره الاقتصادية و الاجتماعية ؛
- نشأة الحركة الوطنية المغربية ونضالها ضد النظام الاستعماري ما بين 1930 و1956 .

- **الموضوع الثاني:**

شهد العالم الرأسمالي بعد الحرب العالمية الأولى أزمات سياسية و اقتصادية واجتماعية ، ساهمت في اندلاع الحرب العالمية الثانية.

أكتب (ي) موضوعا مقاليا تبرز (ين) فيه ما يأتي :

- المخلفات السياسية للحرب العالمية الأولى على أوربا ؛
- آثار الأزمة الاقتصادية لسنة 1929 على أوربا ؛
- دور الأنظمة الدكتاتورية في اندلاع الحرب العالمية الثانية.

****

<u>ملاحظة هامة :</u>

تخصص :

- (2 ن) للجانب المنهجي : مقدمة مناسبة ، وضوح ومنطقية التصميم ، خاتمة مناسبة.
- (1 ن.) للجانب الشكلي : التعبير التاريخي - اللغة - شكل التقديم .
- (7 ن) للجانب المعرفي في كتابة المقال(انتقاء المعلومات ، صحتها ، تنوعها وترابطها).

****

C : RR 26

الامتحان الجهوي الموحد لامتحانات البكالوريا
(الدورة العادية : يونيو 2017)
- عناصر الإجابة -
خاص بالمترشحين الممدرسين

المملكة المغربية
وزارة التربية الوطنية والتكوين المهني والتعليم العالي والبحث العلمي
الأكاديمية الجهوية للتربية والتكوين
مراكش - آسفي
المركز الجهوي للامتحانات

المستوى	الشعب أو المسالك	المادة	المعامل	مدة الإنجاز
1 من سلك البكالوريا	مسلك العلوم الشرعية شعبة العلوم التجريبية شعبة العلوم الرياضية شعبة علوم الاقتصاد والتدبير	التاريخ والجغرافيا	مسلك العلوم الشرعية : 2 شعبة العلوم التجريبية : 2 شعبة العلوم الرياضية : 2 شعبة علوم الاقتصاد والتدبير : 3	ساعتان 2

عناصر الإجابة المقترحة وسلم التنقيط

أولا - مادة الجغرافيا (الاشتغال بالوثائق 10 نقط)

1 – تحويل المعطيات الواردة في الوثيقة1إلى مبيان بالأعمدة:(احترام مواصفات المبيان:العنوان –المفتاح-المقياس)(3 ن)

2-..... المقارنة بين مساهمة القطاعات الاقتصادية في الناتج الداخلي الإجمالي في كل من الصين والولايات المتحدة الأمريكية من خلال المبيان المنجز..... .....(1ن).

...مساهمة القطاعات الاقتصادية الثلاث مجتمعة في الناتج الداخلي الإجمالي ... إبراز التفاوت بين الصين و الولايات المتحدة الأمريكية : تفاوت على مستوى القطاع الأول ، ضعف مساهمة الفلاحة في الولايات المتحدة الأمريكية مقارنة مع الصين...ارتفاع نسبة مساهمة الصناعة بالصين عكس الولايات المتحدة الأمريكية ... تضخم قطاع الخدمات في الولايات المتحدة الأمريكية ...

3 - الاستخراج من الوثائق : .....(2ن)

أ- من الوثيقة2: ... وثيرة تطور نمو الناتج الداخلي الإجمالي بكل من الصين و الولايات المتحدة :

... ارتفاع نمو الناتج الداخلي الإجمالي في الصين مقارنة بالولايات المتحدة الأمريكية ... تراجع نسبة نمو الناتج الداخلي الإجمالي في الصين ما بعد 2011 و انخفاضه في الولايات المتحدة الأمريكية سنة2014 ثم ارتفاعه في 2015 ...

ب - من الوثيقة3: التدابيرالمتخذة من طرف الصين لتطوير الاقتصاد : ...تنفيذ إصلاحات تدريجية... إنشاء مناطق اقتصادية خاصة في المناطق غير المكتظة بالسكان لاستقطاب الاستثمارات الأجنبية ... تشجيع الصادرات ... تعزيز كفاءات العمال و الشركات...الانضمام إلى منظمة التجارة العالمية...

4 - العوامل المفسرة للقوة الاقتصادية للولايات المتحدة على الصعيد العالمي انطلاقا من الوثيقة4 والمكتسبات :..(2ن)

- العوامل الطبيعية و الجغرافية : شساعة الأراضي و تنوعها و خصوبتها ...وفرة الموارد الطبيعية ... تنوع المناخ (قطبي ، معتدل ، مداري) بحكم الامتداد الجغرافي ...الموقع الاستراتيجي للولايات المتحدة الأمريكية المنفتح على العالم بواجهتين بحريتين(المحيط الأطلسي و المحيط الهادئ)، مما يسهل تدفق التيارات التجارية و البشرية و اتصالها بالعالم.

العامل البشري : كفاءة الموارد البشرية ...

- التجهيزات: ... توفرها على شبكة كثيفة ومتطورة من وسائل المواصلات البرية والبحرية والجوية تقوم بتوزيع المنتجات وطنيا ودوليا... شبكة عصرية من وسائل الاتصالات تروج للسلع وتدير المشاريع وتراقب الأسواق...

- العامل التنظيمي: ... وجود مؤسسات تجارية متعددة الجنسيات و عابرة للقارات كالتروست والهولدينغ تملك مؤهلات هائلة للتنافس في الأسواق العالمية، واعتمادها على اقتصاد السوق، واعتماد الدولار كعملة رئيسية في المبادلات التجارية العالمية.

****

5 - مشاكل وتحديات الولايات المتحدة الأمريكية والصين..... (2ن)

(ملحوظة هامة : يعتبر الجواب صحيحا إذا ذكر المترشح"ة" مشكلين أو تحديين بالنسبة لكل دولة).

- مشاكل وتحديات الولايات المتحدة الأمريكية :

... فائض في الإنتاج ألفلاحي ... المنافسة في القطاع الصناعي من طرف القوى الأخرى(الصين، اليابان ، أمريكا اللاتينية)...استيراد الطاقة والمعادن...عجز في الميزان التجاري ..انتشار الفقر..والبطالة...تزايد الهجرة السرية..كوارث طبيعية..مخاطر بيئية...

- مشاكل وتحديات الصين :

...ارتفاع حاجيات الصين من الطاقة..نمو سكاني سريع...تقلص نسبة الساكنة النشيطة..تفاوت توزيع الثروات بين أفراد المجتمع الصيني.. تباين إقليمي بين الشرق و الغرب....ارتفاع نسب الأمية و الفقر.....

****

ثانيا ـ مادة التاريخ: (إنتاج مقال = 10 نقط)

الموضوع الأول :

* الجانب المنهجي : مقدمة مناسبة ،وضوح ومنطقية التصميم ،خاتمة مناسبة .....(2ن)
* الجانب الشكلي :التعبير التاريخي، اللغة ، شكل التقديم .....(1ن)
* الجانب المعرفي : انتقاء المعلومات ،صحتها ،تنوعها و ترابطها :

المطلوب إبراز المترشح (ة) للعناصر التالية :

❖ مظاهر الاستغلال الاستعماري و آثاره على الميدانين الاقتصادي و الاجتماعي: .....(3ن)

✓ المظاهر:

- في المجال الفلاحي : ...انتزاع الأراضي و ممارسة الاستيطان الرسمي و الخاص...توسيع الزراعات العصرية بالمناطق المسقية ...انتشار المنتجات التسويقية..

- في الميدان الصناعي : ...توسع الاستثمارات الأجنبية و الخاصة ...احتكار الشركات الأجنبية لعملية التنقيب عن المعادن و استخراجها و تسويقها ..

- في الميدان التجاري: ...تفوق الواردات عن الصادرات...عجز الميزان التجاري ...التبعية للسوق الرأسمالية ...

✓ الآثار الاقتصادية و الاجتماعية: ...تضرر الحرف التقليدية بفعل المنافسة لاستعمارية...تدهور أوضاع الفلاحين المغاربة بسبب الاستعمار الرسمي و الخاص...تحول المزارعين إلى فلاحين مأجورين ...تضرر التجار المغاربة من الاحتكارات الأجنبية ...ضغط الثقل الضريبي...اتساع حركة الهجرة القروية...

❖ نشأة الحركة الوطنية المغربية ونضالها ضد النظام الاستعماري ما بين 1930 و1956 :.....(4ن)

* ظروف النشأة:...تطبيق السياسة البربرية...بروز نخبة مثقفة...ظهور تنظيمات حزبية تطالب بالإصلاح ...استعمال الصحافة الوطنية لتوعية المغاربة...دور المدارس و المعاهد في نشر الوعي الوطني... قيام العمال المغاربة بالإضرابات و تكتلهم نقابيا (داخل اتحاد النقابات الموحدة) .

* عوامل انتقالها من المطالبة بالإصلاحات إلى تحقيق الاستقلال:

- عوامل خارجية:...احتلال ألمانيا لفرنسا و فقدان هذه الأخيرة لهيبتها الاستعمارية...صدور الميثاق الأطلنطي 1941...الدعم الأمريكي للقضية الوطنية منذ مؤتمر أنفا 1943 ...

-عوامل داخلية:... 11 يناير 1944 صدور وثيقة المطالبة بالاستقلال ... تبنى السلطان محمد الخامس هذه الوثيقة ...مطالبته باستقلال المغرب و احترام سيادته و وحدته الترابية في عدة مناسبات منها رحلته إلى فرنسا سنة1945 ... زيارة طنجة سنة 1947...خطاب العرش لسنة 1952...المواقف الوطنية للسلطان الشرعي... 1953 نفي محمد الخامس...انطلاق ثورة الملك و الشعب و العمل الفدائي.....فتح مفاوضات إيكس – ليبان سنة 1955 ...عودة السلطان ..الاعتراف باستقلال المغرب 1956...

****

الموضوع الثاني:

* الجانب المنهجي : مقدمة مناسبة ،وضوح ومنطقية التصميم ،خاتمة مناسبة .....(2ن)
* الجانب الشكلي :التعبير التاريخي ، اللغة ، شكل التقديم .....(1ن)
* الجانب المعرفي : انتقاء المعلومات ،صحتها ،تنوعها و ترابطها :

المطلوب إبراز المترشح (ة) العناصر الآتية:

- **المخلفات السياسية للحرب العالمية الأولى على أوربا :.....(2ن)**

- تنظيم مؤتمر السلام لخدمة مصالح الدول المنتصرة ...إرغام الدول المنهزمة على توقيع المعاهدات بشروط مجحفة (تقديم أمثلة) ...
- تصاعد التطرف السياسي : ...سقوط النظام القيصري في روسيا ...قيام النظام الفاشي بايطاليا ...نهاية الرايخ الثاني بألمانيا ....
- تغيير الخريطة السياسية لأوربا و ظهور دول جديدة ...
- الاعتراف بحق القوميات في تقرير مصيرها ...
- بروز عصبة الأمم لدعم السلم العالمي ...

- **آثار الأزمة الاقتصادية لسنة 1929 على أوربا : .....(2ن)**

- **على المستوى الاقتصادي:** ...تضرر جميع القطاعات الاقتصادية...استفحال التضخم....تجميد القروض...الحمائية ... سياسة التقشف ...
- **على المستوى الاجتماعي** : ...انخفاض الأجور ...ارتفاع الأسعار...تباين بين القدرة الشرائية و حجم الإنتاج ...انتشار البطالة و الفقر...إضراب العمال و تمرد الفلاحين .

- **دور الأنظمة الدكتاتورية في اندلاع الحرب العالمية الثانية:.....(3ن)**

- إبراز التناقض بين مواقف الأنظمة الديمقراطية (الاعتماد على المستعمرات لحل الأزمة) والدول الديكتاتورية (نهج سياسة التوسع...)...
- ...تخوف الرأسمالية الألمانية من الخطر الشيوعي و تصويتها لصالح هتلر 1933 ...
- ...نهج سياسات توسعية (تقديم أمثلة) ...عقد تحالفات عسكرية ...التدخل في الحرب الأهلية الاسبانية ...عجز عصبة الأمم عن وضع حل لسياسة التسلح و التحالفات و التوسع ... غزو بولونيا من طرف ألمانيا...إعلان الحرب العالمية الثانية...

****

الموضوع	الصفحة 1 / 4

امتحانات البكالوريا
الامتحان الجهوي الموحد
الدورة العادية يونيو 2015

المستوى	الأولى سلك البكالوريا	المادة : التاريخ و الجغرافيا		المعامل	مدة الإنجاز
الشعب(ة) أو المسلك	العلوم التجريبية، العلوم الرياضية، مسلك العلوم الشرعية			2	2س
	علوم الاقتصاد والتدبير			3	

التاريخ موضوع الاشتغال بالوثائق 10ن

مطلوب منك قراءة الوثائق1و2و3و4و5 بتمعن ثم الإجابة عن الأسئلة:

الوثيقة 1:

"تمت رؤية حرب تطوان (1859- 1860م) كَسيْلٍ عارم اجتاح المغرب في القرن التاسع عشر. ففي الحين الذي لم تُحدِث فيه وقعة إيسلي 1844م سوى تأثيرات قليلة على المدى البعيد ؛ فإن صدمة انتصار قوة أوروبية صغيرة سنة 1860م، أجبرت النخبة المغربية لأول مرة على مواجهة الحقيقة المُرّة والاعتراف بتأخر المغرب وضرورة القيام بإصلاحات. ولعل أهم تداعيات حرب تطوان تفاقم الوضع النقدي والاقتصادي ؛ فبموجب بنود معاهدة السلم مع اسبانيا، كانت الحكومة المغربية مجبرة على أداء غرامة مالية حددت في 100 مليون بسيطة ؛ تؤدى نقداً من الدهب والفضة وليس من العملة النحاسية المغربية منخفضة القيمة. ونتيجة لذلك أُفرِغت خزينة المغرب من احتياطاتها من الدهب والفضة؛ بينما تخلت الحكومة المغربية عن نصيب كبير من دخل الجمارك لمدة خمسة وعشرون سنة. فعلى هذا الأساس اهتز الاستقرار الاقتصادي النسبي الذي نعم به المغرب إلى ذلك الحين..."

ادموند بورك: الاحتجاج والمقاومة في مغرب ما قبل الاستعمار ، ترجمة محمد أعفيف، منشورات كلية الآداب والعلوم الانسانية بالرباط ،سلسلة : نصوص وأعمال مترجمة رقم 17 ص51

الوثيقة 2:

"عرفت الحكومة المغربية في النصف الثاني من القرن التاسع عشر إصلاحات مهمة وذلك بسبب الضغوط الاستعمارية التي دفعت البلاد في هذا الاتجاه. من أبرزها المعاهدة المغربية الانجليزية، المعروفة بمعاهدة التجارة والملاحة والتي وقعت عام 1856م وأدت إلى فتح أبواب المغرب أمام أوروبا .. بيد أن المُجدد الحقيقي للتنظيم المخزني كان هو المولى الحسن(1873- 1894). فقد دفعه الحرص على ضمان فعالية أكبر في مراقبة العمل الحكومي إلى إنشاء وزارات جديدة. ومما وقع استحداثه، وزارة الحرب ووزارة الشؤون البرانية وأمانة الأمناء التي كانت بمثابة وزارة المالية ؛ كما وقع في نفس الوقت تدعيم الوزارات التي كانت موجودة من ذي قبل. وبموازاة لهذا التنظيم على الصعيد المركزي، وقع تكثيف الحضور المخزني على الصعيد المحلي، حيث قسمت العمالات القديمة وأُحدِثت عمالات جديدة. كما عين عددا من القواد في مجالات كانت خاضعة لقواد كبار؛ يمتد نفوذ الواحد منهم على أقاليم شاسعة يقطنها عدد من القبائل."

مصطفي الشابي" النخبة المخزنية في مغرب القرن التاسع عشر «منشورات كلية الآداب والعلوم الانسانية بالرباط ،سلسلة رسائل وأطروحات رقم 26 مطبعة فضالة 1995 ، ص25

الوثيقة 3:

مظاهر الإصلاح العسكري بالمغرب خلال النصف الثاني من القرن 19م

التكوين والتأطير	التسليح والصناعة العسكرية
ـ سنة 1870م إرسال 200طالب إلى بريطانيا. ـ سنة 1877م وصول البعثة الفرنسية إلى المغرب لتدريب المشاة والمدفعية ـ سنة 1887م دخول البعثة البريطانية إلى المغرب لتدريب المدفعية	ـ شراء باخرة الحسني من إنجلترا 1882م مجهزة بأربعة مدافع و باخرة البشير من إيطاليا سنة1897م ـ 1884م شراء مدافع من بريطانيا و ألمانيا لتحصين كل من ميناءي الرباط وطنجة. ـ 1888م بناء مصنع الأسلحة بفاس " دار المكينة"

محمد الغماري " الإصلاحات العسكرية بالمغرب في القرن التاسع عشر" الجامعة الصيفية،1987،ص 187

الوثيقة 4:

"...والمغرب بما كان عليه من ضعف، كان لابد أن يصبح ميدانا من ميادين التنافس الامبريالي الأوروبي... أمام هذه الأخطار المحدقة باستقلال المغرب، أقدم السلطان المولى الحسن على إدخال الإصلاحات المناسبة للعصر...إلا أن كل المحاولات الإصلاحية انتهت بفشل يكاد يكون تاما. ويمكن تعليل هذا الفشل بانعدام الأشخاص المقتدرين وافتقار الإدارة المغربية الى الخبرة؛ يضاف إلى هذه الأسباب ما كان يقوم به الموظفون من جمع الأموال على حساب الشعب ومقاومتهم لكل تجديد...فظهرت بالمغرب مقاومة ثقافية ودينية ضد محاولات الإصلاح. والعامل الأساسي في هذا الفشل يبقى هو موقف الدول الأوروبية، التي كانت تضايق كل عمل إصلاحي يعزز جانب المغرب."

لطيفة الكندوز "التنافس الأوروبي في المغرب على عهد الحسن الاول" مجلة البحث العلمي ،عدد32 نونبر 1981،ص ص 141-142.

(بقية موضوع الامتحان في الصفحة 3)

الوثيقة 5:

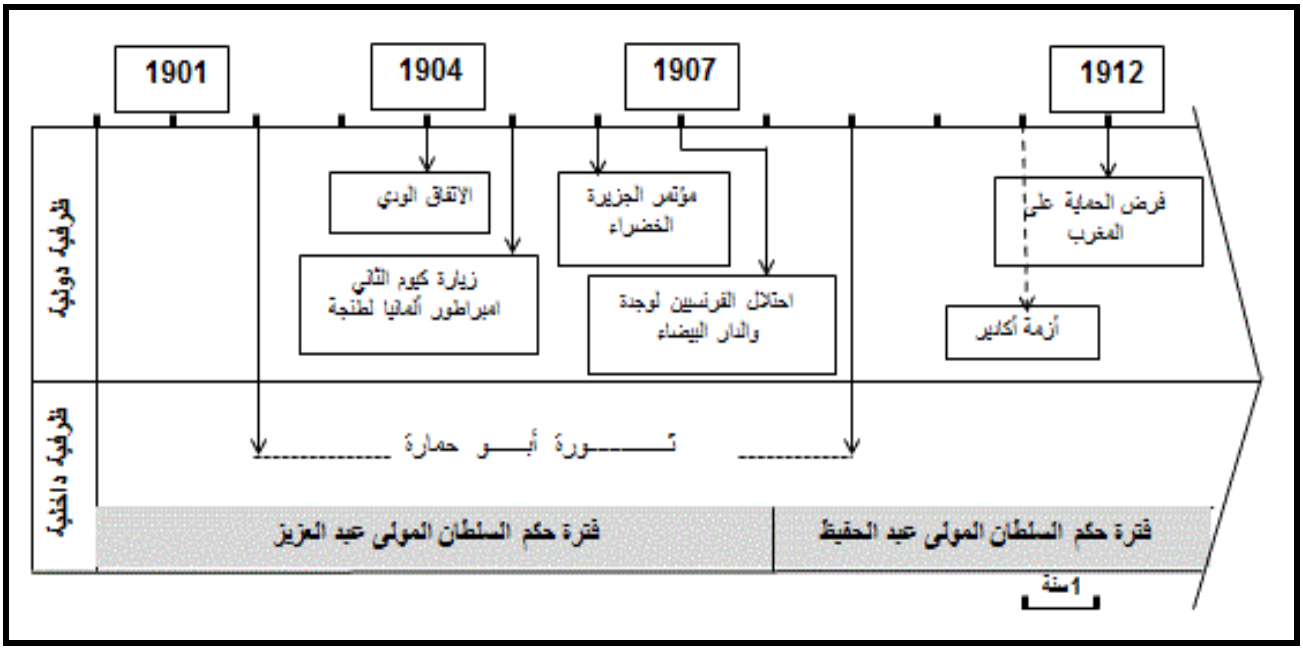

ظروف فرض الحماية على المغرب

مصدر المعطيات : علال الخديمي ، المغرب في مواجهة التحديات الخارجية 1851-1947،دار إفريقيا الشرق ،الدارالبيضاء 2002 .ص 28 و29

الأسئلة :

1ـ ضع(ي) الوثائق1 و2 و3 و4 و5 في سياقها التاريخي (الزمن، المكان، الموضوع) (1ن)

2ـ حدد (ي) معاني المفاهيم المسطر تحتها في الوثائق 1 و 2 و 4 (2ن)

3ـ أنجز(ي) انطلاقا من الوثائق 1 و 2 و3 و4 الآتي: (3ن)

أ- استخرج (ي) من الوثيقتين 1 و2 أشكال الضغوط الاستعمارية على المغرب خلال القرن 19م

ب- استخرج (ي) من الوثيقتين 1 و2 النتائج المالية والاقتصادية المترتبة عن الضغوط الاستعمارية على المغرب خلال القرن 19م

ج - استخرج (ي) من الوثيقتين 2 و3 الإصلاحات الإدارية والعسكرية للمغرب لمواجهة الضغوط الاستعمارية

د - فسر (ي) انطلاقا من الوثيقة 4 فشل الإصلاحات المغربية خلال النصف الثاني من القرن 19م.

4ـ ركب(ي) الفكرة الأساس التي تجمع الوثائق الخمس (2ن)

5ـ أكتب (ي) فقرة، انطلاقا من الوثيقة 5 وتعلماتك، تبرز ظروف فرض الحماية على المغرب (2ن)

(تتمة موضوع الامتحان في الصفحة 4)

الجغرافيا موضوع مقالي 10ن

أكتب(ي) في واحد فقط من الموضوعين الآتيين:

الموضوع الأول:

الوثيقة:

"تقع حوالي 90% من مساحة العالم العربي بالمناطق الجافة جدا والشبه الجافة و تتلقى 72 % منها أقل من 100ملم سنويا من الأمطار... وتفاقمت آثار التصحر بالعالم العربي بعد الثمانينات والسبب في ذلك يعود بشكل أساسي إلى الزيادة الكبيرة لعدد السكان وزيادة الطلب على الغذاء. والتوسع على حساب الاراضي الزراعية ... و الضغط على الموارد الطبيعية . إن علاج هذه المشكلة يحتاج إلى وقت طويل ، و لا توجد لها حلول سريعة لكن يجب البدء باتخاذ الإجراءات الأولية التي تحد من تسارعها ، ومن تم وضع المخططات اللازمة لمكافحتها على المدى البعيد. ومن الإجراءات الناجعة لمكافحة التصحر: تحسين وترشيد الموارد الطبيعية بما يضمن استدامتها، اعتبار السكان المحليين جزء هام من أي مشروع لمكافحة التصحر وتوعيتهم وإشراكهم فيه منذ البداية ... "

مجلة بيئتنا – الهيئة العامة للبيئة- العدد81 www.beatona.net

اعتمادا على الوثيقة وتعلماتك أكتب(ي) موضوعا مقاليا من مقدمة و عرض و خاتمة يبين الآتي:

- مظاهر التصحر في العالم العربي
- العوامل المفسرة لظاهرة التصحر في العالم العربي
- المجهودات المبذولة لمواجهة هذه الظاهرة في العالم العربي

الموضوع الثاني:

الوثيقة:

"تحولت الصين خلال 30 سنة الأخيرة من اقتصاد ينبني بالأساس على الزراعة إلى مصنع للعالم. .. وأكبر مساهم في النمو العالمي، وأكبر دولة مصدرة في العالم، و يتوقع أن تصبح أكبر اقتصاد في العالم سنة 2015... ويعود ذلك إلى الاستثمار في البنية التحتية والصناعة التحويلية والتركيز على الصادرات مما أدى إلى نمو الناتج المحلي الاجمالي؛ كما أدت الخوصصة واليد العاملة الرخيصة، والانفتاح على الاستثمار الأجنبي في العقد السابق إلى نمو الاقتصاد الصيني... غير أن البطالة لا زالت إحدى المشاكل بالغة الخطورة التي تؤرق الصين ولا ننسى مشكلة البيئة وكيفية حمايتها... إضافة إلى التنمية غير المتوازية بين المدن الساحلية والمناطق الداخلية والتفاوت بين المناطق الشرقية والوسطى والغربية"

Bulletin Économiques Chine, n°69 – Novembre2014, p2

اعتمادا على الوثيقة وتعلماتك أكتب(ي) موضوعا مقاليا من مقدمة و عرض و خاتمة يبين الآتي:

- مظاهر نمو قطاعي الصناعة والتجارة الخارجية للصين
- عوامل نمو القطاعين
- المشاكل والتحديات التي تواجه نمو الاقتصاد الصيني

الصفحة	عناصر الإجابة
1 / 4	

امتحانات البكالوريا
الامتحان الجهوي الموحد
الدورة العادية يونيو 2015

المستوى	الأولى سلك البكالوريا	المادة : التاريخ و الجغرافيا		المعامل	مدة الإنجاز
الشعب(ة) أو المسلك	العلوم التجريبية ، العلوم الرياضية ، مسلك العلوم الشرعية			2	2س
	علوم الاقتصاد والتدبير			3	

عناصر الجواب	سلم التنقيط
التاريخ موضوع الاشتغال بالوثائق10ن	
1ـ وضع الوثائق 1و2و3و4 و5 في سياقها التاريخي: الزمن، المكان، الموضوع.....	1ن
2 ـ تحديد معاني المفاهيم:.....	2ن
حرب تطوان- وقعة إيسلي- الضغوط الاستعمارية - التنافس الامبريالي.....	
3ـ استخراج الآتي:.....	3ن
أ- أشكال الضغوط الاستعمارية على المغرب من الوثيقتين 1 و2:.....	(0.5)
•الضغوط العسكرية:	
- حرب إيسلي(1844)	
- حرب تطوان (1859-1860)	
•الضغوط الديبلوماسية:	
- المعاهدة المغربية الانجليزية المعروفة بمعاهدة التجارة والملاحة الموقعة عام 1856	
ب - النتائج المالية والاقتصادية المترتبة عن الضغوط الاستعمارية من الوثيقتين 1و2	(1)
يعتبر الجواب مقبولا إذا قدم المترشح 04 نتائج على الأقل	
•النتائج المالية:	
- تفاقم الوضع النقدي والاقتصادي للمغرب .	
- أداء غرامة مالية حددت في مائة مليون بسيطة تؤدى بالدهب والفضة	
- إفراغ خزينة المغرب من احتياطها من الدهب والفضة	
- تخلي الحكومة المغربية عن نصيب كبير من دخل الجمارك لمدة خمسة وعشرون سنة	
•النتائج الاقتصادية:	
- اهتزاز الاستقرار الاقتصادي النسبي الذي نعم به المغرب	
- فتح أبواب المغرب أمام أوروبا	

(بقية عناصر جواب الموضوع في الصفحة 2)

عناصر الجواب	سلم التنقيط
ج ـ إصلاحات المغرب لمواجهة الضغوط الاستعمارية من الوثيقتين 2 و3:.....	(1)
يعتبر الجواب مقبولا إذا قدم المترشح إصلاحين (02) على الأقل في كل ميدان	
• الإصلاح الاداري من الوثيقة 2:	
ـ إنشاء وزارات جديدة : وزارة الحرب ووزارة الشؤون البرانية وأمانة الأمناء	
ـ تدعيم الوزارات القديمة.	
ـ تقسيم العمالات القديمة وإحداث جديدة وتعيين عدد من القواد الجدد	
• الإصلاح العسكري من الوثيقة 3:	
ـ في مجال التكوين والتأطير...	
ـ في مجال التسليح والصناعة العسكرية	
د - تفسير فشل الإصلاحات المغربية خلال القرن 19م من الوثيقة 4.....	(0.5)
ـ انعدام الأشخاص المقتدرين وافتقار الإدارة المغربية إلى الخبرة	
ـ جمع الموظفين للأموال على حساب الشعب و مقاومتهم لكل تجديد	
ـ ظهور مقاومة ثقافية ودينية ضد محاولات الإصلاح	
ـ الموقف المعادي للدول الأوروبية من الإصلاحات	
4- تركيب الفكرة الأساس للوثائق الخمس	2ن
تتمحور حول الضغوط الاستعمارية والإصلاحات وأسباب فشلها وظروف فرض الحماية.	
5ـ كتابة فقرة من الوثيقة 5 ومن التعلمات تبرز ظروف فرض الحماية على المغرب	2ن
• ظروف داخلية :.....	(1ن)
ـ ضعف السلطة المركزية...	
ـ تعدد الثورات : بوحمارة و الريسوني...	
• ظروف دولية :	(1ن)
ـ عقد العديد من الاتفاقات والمؤتمرات والتسويات حول المغرب...	
ـ احتلال بعض الأجزاء الترابية المغربية قبل سنة 1912م كوجدة 1907م ...	

عناصر الجواب	سلم التنقيط

الجغرافيا موضوع مقالي10ن

يصحح الموضوع المقالي كالآتي:

توزيع نقط نقطة العرض(7ن) من طرف الأستاذ المصحح وفق المعايير الآتية:

- انتقاء المعلومات وتغطية المطلوب(3ن)
- صحة المعلومات و خلوها من الأخطاء (3ن)
- تنوع المعلومات وترابطها(1ن)

يضع المصحح بعد ذلك مجموع النقط التي حصل عليها المترشح في الموضوع المقالي

الموضوع الأول :

1ـ **الجانب المنهجي:** ..... 2 ن

- **مقدمـــة مناسبة:** تحديد أهمية الموضوع، طرح الإشكال و التساؤلات
- **وضوح و منطقية التصميم.**
- **خاتمة مناسبة:** استخلاص، تقييم، امتدادات.

2 ـ**العرض: أن يتمحور حول العناصر التالية**..... 7 ن

1.2ـ **مظاهر التصحر في العالم العربي:**

- ارتفاع نسبة الأراضي المتصحرة بالعالم العربي...
- تقدم خط جبهة التصحر خاصة في الصحراء الكبرى...
- ترمل الأراضي الزراعية ...
- تراجع خصوبة التربة...
- نضوب المياه السطحية والجوفية...
- تدهور الغطاء النباتي.....

2.2ـ **العوامل المفسرة لظاهرة التصحر في العالم العربي:**

- عوامل طبيعية: موقع العالم العربي في العروض الشبه المدارية الجافة (الصحراوية)...التغيرات المناخية(ظاهرة النينيو)...
- عوامل بشرية: الزيادة الكبيرة لعدد السكان... زيادة الطلب على الغذاء ...الاستغلال المفرط للموارد المائية والنباتية(الغابات) والتربة...التوسع على حساب الأراضي الزراعية والغابات...

2.3ـ **المجهودات المبذولة لمواجهة هذه الظاهرة:**

(يقبل أي تصنيف منطقي للمجهودات)

- مجهودات في المجال التقني: تثبيت الرمال المتحركة ، الزراعة حسب خطوط التسوية...حماية وتوسيع المجال الغابوي...ملاءمة تقنيات السقي مع ندرة المياه وهشاشة الوسط الطبيعي...
- مجهودات ذات طابع اقتصادي : صيانة وتطوير أنظمة الانتاج في المناطق البورية والمسقية....
- مجهودات في المجال الاجتماعي: دعم ومساعدة الفلاحين على التوجه نحو أنشطة غير مستنزفة للموارد المائية والنباتية والتربة... التحسيس بمخاطر التصحر...

3 ـ**الجانب الشكلي:** التعبير الجغرافي ـ اللغة ـ شكل التقديم ..... 1 ن

عناصر الجواب	سلم التنقيط
الموضوع الثاني :	
1ـ **الجانب المنهجي:**	2 ن
ـ مقدمة مناسبة: تحديد أهمية الموضوع، طرح الإشكال و التساؤلات	
ـ وضوح و منطقية التصميم.	
ـ خاتمة مناسبة: استخلاص، تقييم، امتدادات.	
2 ـ**العرض: أن يتمحور حول العناصر التالية**:	7 ن
1.2ـ مظاهر نمو قطاعي الصناعة والتجارة الخارجية للصين	
ـ مظاهر نمو القطاع الصناعي للصين :	
* الانتشار المجالي للصناعة: مناطق صناعية قوية في المنطقة الساحلية ... نمو انتشار المراكز الصناعية في المناطق الداخلية...	
*تنوع وقوة النسيج والانتاج الصناعيين: صناعة الصلب...الصناعة الميكانيكية...الصناعة الالكترونية...	
ـ مظاهر نمو التجارة الخارجية للصين :	
*أكبر دولة مصدرة في العالم...	
*تنوع وتعدد الشركاء التجاريين للصين...	
*اهمية المواد المصنعة في بنية التجارة الخارجية للصين	
*نمو في حجم و قيمة التجارة الخارجية ونمو صافي الميزان التجاري للصين ...	
2.2 ـ العوامل المفسرة لنمو القطاعين:	
ـ في الصناعة:	
*مؤهلات طبيعية(ثروات معدنية وطاقية... القرب من الأسواق الأسيوية...)	
* أهمية العنصر البشري في الإنتاج والاستهلاك...	
* عوامل تنظيمية: تدخل الدولة لإنشاء المناطق الحرة وجلب الاستثمارات... القدرة التنافسية...	
ـ في التجارة:	
*الانفتاح والإصلاحات الاقتصادية... *التركيز على الصادرات... *تطور الإنتاج الصناعي الصيني ... *انخفاض تكلفة المنتوجات الصينية... * تحول الصين إلى سوق استهلاكية ضخمة نتيجة نموها الاقتصادي...	
3.2ـ المشاكل و التحديات التي تواجه نمو الاقتصاد الصيني: **(يقبل أي تصنيف منطقي)**	
ـ مشاكل وتحديات طبيعيةومجالية: التنمية غير المتوازية بين المدن الساحلية والمناطق الداخلية.. التفاوت بين المناطق الشرقية والوسطى والغربية...	
ـ مشاكل وتحديات اقتصادية: تزايد الاعتماد على الخارج في الطاقة والمعادن... المنافسة الخارجية...	
ـ مشاكل وتحديات اجتماعية وبيئية: ارتفاع معدلات الشيخوخة، البطالة، مشكلة البيئة وكيفية حمايتها...	
3 ـ **الجانب الشكلي:** التعبير الجغرافي - اللغة - شكل التقديم	1 ن

الامتحان الجهوي الموحد للبكالوريا
السنة الأولى من سلك البكالوريا
-الدورة العادية 2024 -
- الموضوع -

المملكة المغربية
وزارة التربية الوطنية والتعليم الأولي والرياضة
الأكاديمية الجهوية للتربية والتكوين جهة كليم وادنون

المادة: التاريخ والجغرافيا	مدة الإنجاز	ساعتان
الشعبة أوالمسلك	العلوم التجريبية، العلوم الرياضية، علوم الاقتصاد والتدبير	المعامل: 2 المعامل: 3

❖ مادة الجغرافيا: الاشتغال بوثائق (10/10)

الوثيقة 1:

نسب ملء السدود في المغرب حسب الأحواض المائية إلى حدود يوم 16 ماى 2024.

(النسبة الاجمالية لملء السدود في المغرب:32,26%)

الأحواض المائية	اللوكوس	ملوية	سبو	أبي رقراق	أم الربيع	تانسيفت	سوس ماسة	درعة واد نون	زيز كير غريس
نسب الملء ب%	63.39	22.79	50.83	31.38	06.83	54.52	13.90	15.91	26.95

وزارة التجهيز والماء، مغرب السدود. تاريخ الاطلاع: 2024/5/16 https://mordam.water.gov.ma/fr/site

الوثيقة 2:

« من المؤكد أن فترات الجفاف التي شهدها المغرب مؤخراً ساهمت في تفاقم العجز المائي ليبلغ مستوياتٍ حرجة للغاية. غير أن هذا العجز يظل نتيجة تضافر جملة من العوامل المناخية وغير المناخية كذلك، كالمنظومة غير المكتملة لحكامة المياه، والبنيات التحتية المائية غير المستغلة على النحو الأمثل، والاستغلال المفرط بل وغير المشروع للموارد. وعلاوة على ذلك، يتجاوز الطلب المتزايد على المياه، خاصة في القطاع الفلاحي، الموارد المتجددة المتاحة، مما يؤدي إلى فقدان كميات كبيرة وتدهور في جودة المياه. ومن شأن هذه الوضعية أن تُفاقم العجز المائي وأن تتسبب في نزاعات بين مختلف استعمالات الموارد المائية وبين الجهات التي تشترك في الموارد نفسها... ويمكن أن يؤدي تفاقم العجز المائي [في الأرياف] إلى عواقب وخيمة منها نزوح الساكنة، وهجر الأراضي الفلاحية، وفقدان التراث غير المادي والأنشطة الفلاحية، فضلاً عن انخفاض الدخل وارتفاع معدلات البطالة.»

المملكة المغربية، المجلس الاقتصادي والاجتماعي والبيئي، التقرير السنوي، 2022، ص91، بتصرف.

الوثيقة 3:

« ويُعَوَّلُ على سد "فاصك"، الذي كان مطلبا مُلِحا للسكان منذ عقود من الزمن، لتأمين حاجيات كلميم من الماء الصالح للشرب، بالإضافة إلى إنعاش الفلاحة السقوية بالسافلة، وحماية مدينة كلميم من خطر الفيضانات، كتلك التي جرت سنة 2014. وتبلغ حقينة سد فاصك 79 مليون متر مكعب...الأمر الذي يجعله أكبر سد بالأقاليم الجنوبية للمملكة، ومن بين أكبر السدود على الصعيد الوطني. وظهرت الآن، وأكثر من أي وقت مضى، الحاجة الملحة لهذا السد نظرا للجفاف الذي زحف على مناطق متعددة وواحات مختلفة من إقليم كلميم، حيث نضبت الفرشات المائية بسبب قلة التساقطات المطرية خلال السنوات الأخيرة. وعرفت المنطقة تعاقبا طويلا لسنوات الجفاف، تليها بين الفينة والأخرى سنة ماطرة، لكن تلك المياه تضيع وسط الصحراء دون أن يستفيد منها أحد، الأمر الذي دفع إلى إنشاء سد فاصك [على وادي الصياد]، وذلك من أجل تخزين تلك المياه وإعادة استعمالها خلال فترات الجفاف... وتعرف جهة كلميم- واد نون، كذلك، تشييد خمسة سدود صغرى أخرى...»

محمد سليماني، قرب استكمال بناء أكبر سد بالأقاليم الجنوبية، الأخبار الجريدة الإلكترونية (بتصرف).
تاريخ الاطلاع: 2024/04/17 urlr.me/GQWSJ

المطلوب:

1- حول (ي) معطيات الجدول إلى مبيان بالأعمدة. (3ن)

2- صف(ي) من خلال المبيان الوضعية المائية بسدود الأحواض المائية، ثم قارن(ي) بين نسب ملء سدود درعة واد نون وباقي سدود الأحواض المائية. (1ن)

3- استخرج من الوثيقتين 2 و3 ما يلي: (4ن)

أ- من الوثيقة 2: العوامل المفسرة للوضعية المائية بسدود الأحواض المائية المغربية؛

ب - من الوثيقة 2: مشاكل الأرياف المغربية المرتبطة بتفاقم العجز المائي الذي يعرفه المغرب؛

ج- من الوثيقة 3: الانعكاسات الإيجابية المرتقبة لسد فاصك على ساكنة كلميم؛ والدوافع التي كانت وراء بنائه.

4- اعتمادا على مكتسباتك، حرر(ي) فقرة تبرز(ين) فيها باقي المجهودات المبذولة لمواجهة مشكل الماء في المغرب. (2ن)

❖ مادة التاريخ: موضوع مقالي 10/10.

اكتب(ي)، حسب اختيارك في واحد من الموضوعين الآتيين:

❶ الموضوع الأول:

خلال القرن 19م ظهرت مجموعة من التحولات الرأسمالية في أوربا شملت الميادين الاقتصادية والاجتماعية، تسببت في تنافس حاد بين الدول الأوربية حول المستعمرات لكسب مناطق النفوذ، فنتج عن هذا التنافس مجموعة من الأزمات كانت وراء اندلاع الحرب العالمية الأولى ما بين 1914م و1918م.

حرر(ي) موضوعا مقاليا تبرز(ين) فيه:

- مظاهر التنافس الإمبريالي بين القوى الاستعمارية خلال القرن 19 وبداية القرن 20م؛
- دور التحولات الاقتصادية والاجتماعية في إذكاء هذا التنافس؛
- دور أزمات التنافس الإمبريالي في اندلاع الحرب العالمية الأولى.

❷ الموضوع الثاني:

انتهى التنافس الإمبريالي حول المغرب في مطلع القرن 20م بفرض نظام الحماية على البلاد، فواجهت هذا النظام منذ بداية الثلاثينيات حركة وطنية تطورت مطالبها وأشكال نضالاتها تبعا لاختلاف الظروف والمتغيرات الدولية والوطنية.

اكتب(ي) موضوعا مقاليا تبرز(ين) فيه ما يلي:

- الظروف الداخلية والخارجية لفرض نظام الحماية على المغرب؛
- تطور نضال الحركة الوطنية ما بين 1934 و1944م؛
- العوامل الداخلية والخارجية المفسرة لتطور نضال الحركة الوطنية خلال هذه الفترة.

المملكة المغربية
وزارة التربية الوطنية
وتعليم الأولي والرياضة
الأكاديمية الجهوية للتربية والتكوين
جهة كلميم واد نون

الامتحان الجهوي الموحد للبكالوريا
السنة الأولى من سلك البكالوريا
الدورة العادية 2024
- عناصر الإجابة -

المادة: التاريخ والجغرافيا	مدة الإنجاز	ساعتان
الشعبة أو المسلك	العلوم التجريبية، العلوم الرياضية علوم الاقتصاد والتدبير	المعامل: 2 المعامل: 3

عناصر الإجابة	سلم التنقيط
❖مادة الجغرافيا: الاشتغال بوثائق: 10/10	
1- تحويل معطيات الوثيقة 1 إلى مبيان بالأعمدة مع مراعاة شروط الإنجاز.	3ن
2- وصف الوضعية المائية بسدود الأحواض المائية والمقارنة بين نسب ملء سدود درعة واد نون وباقي سدود الأحواض المائية من خلال المبيان: ✓ **وصف الوضعية المائية بسدود الأحواض المائية من خلال المبيان**: يلاحظ خصاص مائي كبير في جل السدود المغربية مع وجود تفاوتات بينها. ✓ **المقارنة بين نسب ملء سدود درعة واد نون وباقي سدود الأحواض المائية**: يلاحظ أن نسب ملء سدود درعة واد نون ضعيفة مقارنة بالخصاص المائي الذي تعرفه جل السدود المغربية.	1ن توزع كالآتي: (2×0.5ن)
3- استخراج المعطيات الجغرافية من الوثيقتين2و3: **أ: العوامل المفسرة للوضعية المائية بسدود الأحواض المائية المغربية من الوثيقة 2:** - العوامل المناخية: الجفاف؛ - العوامل غير المناخية: المنظومة غير المكتملة لحكامة المياه - البنيات التحتية المائية غير المستغلة على النحو الأمثل - الاستغلال المفرط وغير المشروع للموارد - الطلب المتزايد على المياه خاصة في القطاع الفلاحي والذي يتجاوز الموارد المتجددة المتاحة.	4 ن توزع كالآتي: (1ن)
ب - مشاكل الأرياف المغربية المرتبطة بالخصاص المائي الذي يعرفه المغرب من الوثيقة2: - نزوح الساكنة، وهجر الأراضي الفلاحية؛ - فقدان التراث غير المادي والأنشطة الفلاحية؛ - انخفاض الدخل وارتفاع معدلات البطالة.	(1ن)
ج- الانعكاسات الإيجابية المرتقبة لسد فاصك على ساكنة كلميم؛ والدوافع التي كانت وراء بنائه من الوثيقة 3: ➢ **الانعكاسات الايجابية لسد فاصك على ساكنة كلميم:** - تأمين حاجيات كلميم من الماء الصالح للشرب؛ - إنعاش الفلاحة السقوية بسافلة السد؛ - حماية مدينة كلميم من خطر الفيضانات.	(1ن)
➢ **الدوافع التي كانت وراء بنائه:** - زحف الجفاف على مناطق متعددة وواحات مختلفة من إقليم كلميم؛ - نضوب الفرشات المائية؛ - ضياع مياه الأمطار وسط الصحراء دون تخزينها والاستفادة منها.	(1ن)

3- كتابة فقرة، ينتظر من المترشح(ة) أن يشير إلى باقي المجهودات المبذولة من طرف المغرب لمواجهة مشكل الماء والمتمثلة في:

الربط بين الأحواض المائية (الطريق السريع للماء) - تصفية المياه العادمة - تحلية مياه البحر- تأسيس المجلي الأعلى للماء والمناخ- إصدار قانون الماء -القيام بحملات التحسيس والتوعية لترشيد استهلاك واستعمال الماء... — 2ن

- **مادة التاريخ: موضوع مقالي 10/10**

الموضوع الأول:

يُقَوَّم إنجاز المترشح (ة) في هذا الموضوع بناء على ثلاثة مستويات:

المستوى الأول: الجانب المنهجي.

- المقدمة المناسبة: تأطير الموضوع زمنيا ومجاليا وموضوعاتيا وطرح أسئلة مناسبة؛
- التصميم المناسب: عرض تحليلي من فقرات تجيب عن الأسئلة المطروحة؛
- الخاتمة المناسبة: استخلاص عام أو فتح الموضوع على امتدادات تاريخية لاحقة.

2ن

المستوى الثاني: الجانب المعرفي.

☜**ملحوظة:** ينبغي التعامل مع تقييم الجانب المعرفي باستحضار العناصر الأساسية دون التقيد بالجزئيات، ويراعى انتقاء المترشح (ة) المعلومات المناسبة وصحتها وترابطها وتغطيتها للمطلوب:

7ن توزع كالآتي:

❖ **الفقرة الأولى: مظاهر التنافس الاستعماري بين القوى الإمبريالية خلال ق19 وبداية ق20؛**

- تسابق القوى الإمبريالية للسيطرة على المواقع الاستراتيجية كالمضايق والبحار...
- التنافس على مناطق النفوذ في العالم؛
- السباق نحو التسلح؛
- عقد تحالفات وإبرام اتفاقيات وتسويات خصوصا بعد دخول ألمانيا وإيطاليا حلبة التنافس الإمبريالي ...

(3 ن)

❖ **الفقرة الثانية: دور التحولات الاقتصادية والاجتماعية في إذكاء هذا التنافس الاستعماري:**

- دور التحولات الاقتصادية:
  أدت الثورة الفلاحية والصناعية إلى ارتفاع الإنتاج الذي فاق الطلب الداخلي، مما أجبر القوى الإمبريالية على البحث عن أسواق خارجية لتصريف هذا الفائض وجلب المواد الأولية ...
- دور التحولات الاجتماعية:
  أدت الثورة الديمغرافية والتطور الاقتصادي إلى مشاكل اجتماعية كثيرة مما دفع الدول الإمبريالية إلى البحث عن مستعمرات لتصريف فائض السكان للتخفيف من تلك المشاكل...

(2 ن)

❖ **الفقرة الثالثة: دور التنافس الاستعماري والتحولات الاقتصادية في اندلاع الحرب العالمية الأولى.**

يبرز المترشح (ة) دور أزمات التنافس الامبريالي في اندلاع الحرب العالمية الأولى من خلال: أزمتي 1905 و1911 حول المغرب وأزمات البلقان ما بين 1908 و1914.

(2 ن)

المستوى الثالث: الجانب الشكلي: لغة سليمة من الأخطاء – خط واضح ومقروء – شكل مقبول في تقديم المنتوج. — 1 ن

☜ملحوظة: يتعين على السيد(ة) المصحح(ة) ما يلي:
- كتابة اختصار[ت] أمام النقطة الممنوحة لتصميم الموضوع.
- كتابة اختصار [ج- ش] أمام النقطة الممنوحة للجانب الشكلي.

الموضوع الثاني:

يُقَوَّم إنجاز المترشح (ة) في هذا الموضوع بناء على ثلاثة مستويات:

المستوى الأول: الجانب المنهجي. — 2ن
- المقدمة المناسبة: تأطير الموضوع زمنيا ومجاليا وموضوعاتيا وطرح أسئلة مناسبة؛
- التصميم المناسب: عرض تحليلي من فقرات تجيب عن الأسئلة المطروحة؛
- الخاتمة المناسبة: استخلاص عام أو فتح الموضوع على امتدادات تاريخية لاحقة.

المستوى الثاني: الجانب المعرفي. — 7 ن توزع كالتالي:

☜**ملحوظة:** ينبغي التعامل مع تقييم الجانب المعرفي باستحضار العناصر الأساسية دون التقيد بالجزئيات، ويراعى انتقاء المترشح (ة) المعلومات المناسبة وصحتها وترابطها وتغطيتها للمطلوب:

❖ **<u>الفقرة الأولى</u>: ظروف فرض نظام الحماية على المغرب:** — (2ن)
- الظروف الخارجية: تسوية الخلافات بين الدول الأوربية المتنافسة حول المغرب: كالتسوية الإيطالية الفرنسية حول المغرب وليبيا سنة 1902م، والاتفاق الودي الفرنسي الإنجليزي حول المغرب ومصر سنة 1904م، والتسوية الألمانية الفرنسية حول جزء من الكونغو...
- الظروف الداخلية: تأزم الوضع الاقتصادي والمالي للبلاد - اندلاع تمردات مسلحة – ضعف السلطة السياسية الحاكمة ...

❖ **الفقرة الثانية: تطور نضل الحركة الوطنية ما بين 1934 و1944م:**

➢ **في الثلاثينيات طالبت الحركة الوطنية بالإصلاحات المتمثلة في:** — (2 ن)
- <u>الإصلاحات السياسية والإدارية</u>: إنشاء نظام إداري مبني على أسس المعاهدات الدولية - إلغاء الإدارة المباشرة - احترام حدود الدولة المغربية...
- <u>الإصلاحات الاقتصادية والمالية</u>: إيقاف الاستعمار الرسمي - المساواة في الضرائب بين المغاربة والأجانب - حماية الصناعة التقليدية - إلغاء الرسوم الجمركية بين المناطق...
- <u>الإصلاحات الاجتماعية</u>: إجبارية التعليم الابتدائي - السماح بإنشاء المدارس الحرة – إنشاء المستشفيات والمستوصفات - محاربة البطالة...

➢ **في الأربعينيات طالبت الحركة الوطنية بالاستقلال**: من خلال تقديم عريضة لسلطات الحماية سنة 1944 طالبت فيها باستقلال المغرب ووحدته الترابية تحت سلطة ملك البلاد محمد بن يوسف.

❖ **الفقرة الثالثة: العوامل المفسرة لتطور نضال الحركة الوطنية خلال هذه الفترة:** العوامل الداخلية: - عدم استجابة سلطات الحماية للمطالب الإصلاحية للحركة الوطنية؛ - تزايد الاستغلال الاستعماري في مختلف القطاعات... العوامل الخارجية - هزيمة فرنسا في المرحلة الأولى من الحرب العالمية الثانية ؛ - استغلال الوطنيين المغاربة نزول قوات الحلفاء بالأراضي المغربية؛ - لقاء آنفا...	(3 ن)
المستوى الثالث: الجانب الشكلي: لغة سليمة من الأخطاء – خط واضح ومقروء – شكل مقبول في تقديم المنتوج. ☜ملحوظة: يتعين على السيد(ة) المصحح (ة) ما يلي: - كتابة اختصار[ت] أمام النقطة الممنوحة لتصميم الموضوع؛ - كتابة اختصار [ج- ش] أمام النقطة الممنوحة للجانب الشكلي	1ن

المملكة المغربية
وزارة التربية الوطنية والتكوين المهني
والتعليم العالي والبحث العلمي
الأكاديمية الجهوية للتربية والتكوين
لجهة العيون الساقية الحمراء

ⵜⴰⴳⵍⴷⵉⵜ ⵏ ⵍⵎⵖⵔⵉⴱ
ⵜⴰⵎⴰⵡⴰⵙⵜ ⵏ ⵓⵙⴳⵎⵉ ⴰⵏⴰⵎⵓⵔ ⴷ ⵓⵙⵎⵓⵜⵜⴳ
ⴰⴳⵣⵣⵓⵍⴰ
ⴷ ⵓⵙⵙⵍⵎⴷ ⴰⵏⴰⴼⵍⵍⴰ ⴷ ⵓⵔⵣⵣⵓ ⴰⵎⴰⵙⵙⴰⵏ
ⵜⴰⴽⴰⴷⵉⵎⵉⵜ ⵜⴰⵙⴳⴰⵡⴰⵏⵜ ⵏ ⵓⵙⴳⵎⵉ
ⴷ ⵓⵙⵎⵓⵜⵜⴳ
ⵜⴰⵙⴳⴰ ⵏ ⵙⵙⴰⵇⵉⴰ ⴰⵏⵎⵉⵔⴰⵏ

الامتحان الجهوي الموحد لنيل شهادة البكالوريا
المترشحون الرسميون – الدورة العادية – يونيو 2021

موضوع الامتحان

المادة	رمز المادة	الشعبة او المسلك:	مدة الإنجاز	المعامل		الصفحة:
التاريخ والجغرافيا	107	الشعب العلمية و الاقتصادية	ساعتان	ع.ت+ع.ر 2	ع.إقتصادية3	1/2

الوضعية الاختبارية الأولى: الإشتغال على الوثائق مادة التاريخ (10 /10)

اقرأ(ي) بتمعن الوثائق التاريخية الآتية قصد استثمارها إلى جانب مكتسباتك الخاصة لإنجاز المطلوب:

الوثيقة 1:

إن اختراع القوة الآلية، أدى إلى تحولات بعيدة المدى في حياة الانسان، وُصِفت "بالثورة الصناعية" ..... **فقد صارت أوروبا مركز القوة والهيمنة العالمية: اقتصاديا وسياسيا وعسكريا** ...حيث شهدت تراكما عظيما للثروة، فأصبحت معاملها وشركاتها تصدر كميات هائلة من البضائع دون توقف، لتغرق الأسواق العالمية بمنتجات مختلفة وبأثمنة رخيصة..... كما عرفت ساكنتها نموا ديمغرافيا سريعا وتكاثرا كبيرا في عدد السكان بسبب تغير نمط الحياة وتطور وسائل النقل وتوفر الغذاء والدواء .... وتسارعت حركة الهجرة من الأرياف نحو الحواضر.... حتى تضخمت ساكنة المدن. وقد راكمت الحكومات الأوربية مجموعة من التشريعات والقوانين لتحسين ظروف الطبقة العاملة، نتيجة الضغط الذي مارسته الحركة العمالية **وتنظيماتها النقابية**. ... لكن حاجة الاقتصاد الأوربي، الملحة والمتزايدة الى المواد الأولية وإلى أسواق لتصريف فائض الإنتاج الصناعي، دفع الاوربيين الى البحث عن مستعمرات في القارات الأخرى خاصة إفريقيا..... وأصبحت الحكومات الأوربية تنظر الى العالم بمنظار امبريالي ودخلت بذلك أوروبا مرحلة جديدة من التسابق والتنافس الاستعماري.

جفري برون، تاريخ أوروبا الحديث

دار النشر: الأهلية للنشر والتوزيع عمان، الأردن، 2009 ترجمة: علي المرزوقي الصفحة: 468 -476

الوثيقة 2:

ونظرا لما عرفه القرن 19 م من أحداث صارمة متسارعة، فإن المخزن وجد نفسه مضطرا تحت تأثير القوة والهيمنة الأوربية إلى اتخاذ جملة من التدابير الإصلاحية ...التي لم تنطلق من فعل داخلي وقرار مغربي مستقل، وإنما أصبحت في معظمها ردود فعل لمواجهة أخطار التدخل الأجنبي وهيمنته على العالم..... وهكذا ركزت إصلاحات المولى الحسن الأول على تقوية القدرة الدفاعية للمغرب ...فأولى عناية خاصة للزيادة في عدد الجند وإجراء التداريب والتمـــويل.. وألزم المدن والقبائل بعدد محدد من المجندين ...وبادر ببعث طلاب إلى المدارس العسكرية الاوربية ... . بينما اهتم المولى عبد العزيز بحركة التعـــليم والعلماء ...وشجع المثقفين العرب على الاستقرار بالمغرب والاستفادة مـن خبرتهم في دواليب الدولة ...ومنهم من عمل على إصدار صحف تدافع عن وجهة نظر المخزن، حيث لعبت جريدة "لسان المغرب" ...دورا كبيرا في مواجهة الدعاية الفرنسية ..وقد استحسن عامة الشعب، الإصلاح الضريبي "الترتيب العزيزي" لسنة 1901م الذي خلصهم من تعدد الضرائب والمكوس ومن تعسف القياد...

محمد القبلي وآخرون، تاريخ المغرب: تحيين وتركيب، منشورات المعهد الملكي للبحث في تاريخ المغرب، الرباط 2011 ص 481-503

الوثيقة 3:

...والخلاصة أن كل هذه **الإصلاحات المخزنية** فشلت لأنها كانت مُطَوَّقة بمختلف الصعوبات والعراقيل، منها ماله صلة بالعوامل الخارجية وخاصة الاعتماد على الوسائل والخبرات الأجنبية، وكذلك دسائس الدول الإمبريالية وعرقلتها لكل إصلاح يهدف إلى تقوية المغرب تجاه أطماعها. أما ما يتعلق بمشاكل المغرب...فإن انهيار البنية الديموغرافية بسبب الكوارث الطبيعية من قحوط ومجاعات وأوبئة القرن التاسع عشر... أدى إلى تقهقر في الكفاءات والقدرات.. زيادة على تبرم العامة وتحفظ العلماء ورفضهم للإصلاحات، لأن أغلبها كان محل انتقادهم في سياق تصديهم لكل بدعة مُحدثة، ثم لأنهم كانوا يعتبرون أنها لا تخدم سوى المصالح الأجنبية.

محمد القبلي وآخرون، تاريخ المغرب تحيين وتركيب، نفس المرجع السابق، ص 495-496

المطلوب:

1. ضع الوثائق الثلاث في سياقها التاريخي 2. اشرح تاريخيا ما يلي: **التنظيمات النقابية - الإصلاحات المخزنية**	1ن 1,5ن
3. استثمر الوثائق التاريخية للإجابة عن الأسئلة التالية: أ. استخرج من **الوثيقة 1:** التحولات الاجتماعية والاقتصادية التي شهدتها اوروبا جراء الثورة الصناعية ب. حدد انطلاقا من **الوثيقة 1 و2:** التأثير السياسي للثورة الصناعية على افريقيا وعلى الوضع الداخلي بالمغرب خلال ق19 م ج. استخدم **الوثيقة 2:** وارسم جدولا تميز فيه بين **الإجراءات الإصلاحية** للسلطانين المولى الحسن الأول والمولى عبد العزيز. د. من **الوثيقة 3:** استخرج **عوامل فشل إصلاحات** المخزن المغربي ثم **صنفها**	1ن 0,5 ن 1ن 1ن
4. ركب (ي) الفكرة الأساس للوثائق الثلاث 5. جعل التنافس الامبريالي الأوربي، الصراع حول المغرب **قضية دولية وسببا غير** مباشر للحرب العالمية الأولى من خلال **أزمتي 1905 م وأزمة 1911 م.**	2ن
أكتب (ي) اعتمادا على مكتسباتك الخاصة فقرة مركزة (لا تتجاوز 6 أسطر) **تبرز(ين) فيها:** • تعريف أزمتي المغرب الدوليتين 1905و1911م • نتائج كل أزمة	2ن

الوضعية الاختيارية الثانية في مادة الجغرافيا: الموضوع المقالي (10/10)

أكتب (ي) -حسب اختيارك- في أحد الموضوعين التاليين:

الموضوع الأول:

يواجه مشروع التنمية بالمغرب إكراهات على مستوى استثمار الموارد الطبيعية والبشرية.

أكتب (ي) موضوعا مقاليا تبرز(ين) فيه ما يلي:

- **تعريف** مفهوم التنمية و**شرح نوعين** من **مقارباتها**
- **الاكراهات** التي تطرحها الموارد **البشرية** والموارد **الطبيعية** (**موردين طبيعيين** فقط) أمام التنمية بالمغرب
- التدابير المتخذة من أجل **تنمية الموارد البشرية** مع الاستشهاد بأمثلة من **جهة العيون**

الموضوع الثاني:

تشهد الموارد الطبيعية السطحية تفاوتا واختلافا في وضعيتها بين العالم العربي والولايات المتحدة الامريكية، مما ينعكس على قوة أداء الأنشطة الاقتصادية وعلى رأسها الفلاحة.

أكتب (ي) موضوعا مقاليا تبرز(ين) فيه ما يلي:

- **مظاهر مشكل الماء** بالعالم العربي والعوامل المفسرة له
- **المؤهلات الطبيعية** التي تستفيد منها **الفلاحة بالولايات** المتحدة الامريكية
- **مظاهر قوة** الفلاحة الامريكية

ملحوظة: تخصص 2ن لجودة المنتوج المقالي من حيث اللغة والشكل والمنهجية. بالتوفيق

المملكة المغربية
وزارة التربية الوطنية والتكوين المهني والتعليم العالي والبحث العلمي

الامتحان الجهوي الموحد للسنة الأولى بكالوريا
الدورة العادية يونيو 2021 م
مادة التاريخ والجغرافيا
المترشحون الرسميون

الأكاديمية الجهوية للتربية والتكوين
جهة العيون الساقية الحمراء

عنـــــــاصر الإجـــــــابة

الشعبة: العلوم التجريبية والعلوم الرياضية	المعامل 2	رمز المادة	مدة الانجاز	ساعتان	الصفحة 1/2
الشعبة: العلوم الاقتصادية	المعامل 3	107			

الوضعية الاختبارية الأولى: الإشغال على الوثائق مادة التاريخ (10/ 10)

السؤال		المطلوب	عناصر الإجابة	سلم التنقيط	النقطة الاجمالية	ملاحظات
1		السياق التاريخي للوثائق	**الزمن:** القرن 19 وبداية ق 20 م **المجال:** أوروبا والمغرب **الحدث:** ● نتائج الثورة الصناعية (الهيمنة الاوربية) ● مظاهر الإصلاحات المخزنية وعوامل فشلها	0,25ن 0,25ن 0,50ن	1ن	تقبل الصيغتان المفككة والمدمجة معا
2		الشرح التاريخي	**التنظيمات النقابية:** مؤسسات منظمة /القرن 19 بأوروبا/الدفاع عن حقوق الطبقة العاملة ..... **الإصلاحات المخزنية:** إصلاحات سلاطين المغرب /ق19 / لتقوية المغرب امام الضغوط /مجالات عسكرية، اقتصادية، مالية ونقدية / سياسية	0,75ن 0,75ن	1,50 ن	
3	أ	استخراج التحولات الاجتماعية والاقتصادية للثورة الصناعية	**الاجتماعية:** النمو الديمغرافي السريع – تزايد حركة الهجرة وتضخم المدن – تحسن ظروف الطبقة العاملة ... **الاقتصادية:** تراكم عظيم للثروة -اغراق الأسواق العالمية -الحاجة الى المواد الأولية والاسواق	0,50ن 0,50ن	1ن	0,25 لكل نوع من التحولات
	ب	التأثير السياسي للثورة الصناعية	**إفريقيا:** أصبحت عرضة للتنافس والاطماع الاستعمارية (النص1) **المغرب:** القيام بإصلاحات كرد فعل لمواجهة الضغوط الاستعمارية(نص2)	0,25ن 0,25ن	0,50ن	
	ج	الإجراءات الإصلاحية للسلطانين الحسن الأول المولى عبد العزيز	**السلطان الحسن الأول:** ● **الإصلاحات:** تقوية الجيش من خلال زيادة عدد الجنود /التدريب والتمويل /تجنيد القبائل/ البعثات الطلابية العسكرية الى الخارج **السلطان عبد العزيز:** ● **الإصلاحات:** تشجيع حركة العلم والعلماء /ادماج المثقفين العرب في دواليب المخزن -مواجهة الدعاية الفرنسية عبر الصحف – الإصلاح الضريبي من خلال الترتيب	0,50ن 0,50ن	1ن	ثلاثة أمثلة عن كل نوع من الإصلاحات كحد أدنى للإنجاز (نقطة كاملة) مثالين فأقل 0,25 ن
	د	عوامل فشل إصلاحات المخزن	**عوامل خارجية:** الاعتماد على الوسائل والخبرات الأجنبية / دسائس الدول الأجنبية وعرقلتها للإصلاحات **عوامل داخلية:** انهيار البنية الديمغرافية بسبب الكوارث الطبيعية / معارضة العامة والعلماء للإصلاحات باعتبارها بدعة واملاءات أجنبية	0,50ن 0,50ن	1ن	مثالين كحد أدنى لكل نوع من العوامل
4		الفكرة الأساس للوثائق الثلاث	**يركب المتعلم فكرة محورية تجمع الوثائق الثلاث:** الهيمنة الاوربية على العالم بعد الثورة الصناعية (القرن19)، وردت فعل المغرب من خلال إصلاحات تعددت عوامل فشلها.		2ن	●العناصر الأساسية للفكرة 1ن ●الصياغة 1ن
5		فقرة تعرف بأزمتي 1905و1911 ونتائجهما	● أزمة 1905 م: زيارة غيوم الثاني لطنجة /المعارضة للمشروع الاستعماري الفرنسي للمغرب...نتائجها: انعقاد مؤتمر الجزيرة الخضراء الذي اعترف لفرنسا واسبانيا بامتيازات خاصة بالمغرب ● أزمة 1911 م: ارسال بارجة حربية ألمانية الى اكادير احتجاجا على الحملة الفرنسية الى فاس... نتائجها: تنازل المانيا لفرنسا عن المغرب مقابل حصولها على امتيازات اقتصادية ومستعمرات بحوض الكونغو	0,50ن 0,50ن 0,50ن 0,50ن	2ن	● تمنح نصف نقطة عن كل تعريف تاريخي وعن كل نتيجة ● اعتبار منهجية كتابة الفقرة في حدود 0,50 نقطة

الوضعيه الاختباريه الثانيه: مكون الجغرافيا- صياغة موضوع مقالي (10 /10)

الموضوع الأول:

الجانب المنهجي		• **مقدمة مناسبة:** تأطير موضوع الإشكالية وطرح أسئلة التقصي بشكل مناسب • **خاتمة مناسبـة:** (خلاصات، استنتاجات وامتدادات ....) • **تصميم مناسب:** تقسيم العرض الى فقرات تنسجم مع الأسئلة الإشكالية عددا وترتيبا	1ن 0,5ن 0,5ن	2ن
الجانب المعرفي	تعريف التنمية ونوعين من مقارباتها	• **تعريف التنمية:** القدرة الذاتية على التطور تحسين مستوى العيش، اشباع الحاجات الأساسية مع تدبير متوازن للإمكانات وتوزيع عادل للثروة ..... الرفاه الاقتصادي والاجتماعي..../أنواعها،البشرية الاقتصادية المستدامة... • **تعريف نوعين من مقاربات التنمية :**اقتصادية ،ديمغرافية ،اجتماعية، سياسية بيئية ،ثقافية، سوسيواقتصادية	0,5ن 1ن	1,5ن	كل تعريف يفيد الحقل الدلالي للتنمية... التعريف بمقاربتين فقط بشكل واضح
	الاكراهات التي تطرحها وضعية الموارد الطبيعية والبشرية امام التنمية بالمغرب	• **الموارد الطبيعية السطحية: (الماء:** التفاوت في التوزيع.. تناقص الاحتياطي الفردي التراجع الكمي والنوعي....) / **(الغابة:** الهشاشة والتوزيع المتفاوت، التراجع بسبب العوامل الطبيعية والبشرية كالحرائق والجفاف والرعي الجائر.. / **(التربة:** 90 % ضعيفة التطور وغير خصبة، التعرية والتصحر.../ **(البحر:** التلوث، تراجع الاحيائي، التسحيل.....) • **الموارد البشرية:** الانتقال الديمغرافي ومشاكله التربوية والاقتصادية /تفاوت توزيع الكثافة السكانية/ضعف مؤشرات التنمية البشرية /تباينات صارخة بين الحواضر والارياف ...	1,5ن 1,5ن	3ن	نوعين فقط من الموارد الطبيعية (2× 0,75) ثلاث اكراهات بشرية كحد أدنى (3× 0,50)
	أساليب تدبير الموارد البشرية مع أمثلة واقعية من جهة العيون	**التدابير المتخذة لتنمية الموارد البشرية:** تدابير اقتصادية **...**/تدابير اجتماعية...../التجهيزات الأساسية ... **أمثلة من جهة العيون:** مثال واحد عن كل نوع من التدابير (مثالين صحيحين من التدابير ...)	2ن 0,5ن	2,5 ن	0,25 لكل تدبير 6 تدابير تمنح النقطة الكاملة 0,25 لكل مثال صحيح
الجانب الشكلي		**جمالية العرض / مقروئية الخط / سلامة المنتوج من الأخطاء اللغوية**		1ن	

الموضوع الثاني:

الجانب المنهجي		• **مقدمة مناسبة:** تأطير موضوع الإشكالية وطرح أسئلة التقصي بشكل مناسب • **خاتمة مناسبـة:** (خلاصات، استنتاجات وامتدادات ....) • **تصميم مناسب:** تقسيم العرض الى فقرات تنسجم مع الأسئلة الإشكالية عددا وترتيبا		2ن	
الجانب المعرفي	مظاهر مشكل الماء بالعالم العربي والعوامل المفسرة له	• سوء توزيع الموارد المائية_ضعف وتراجع متوسط نصيب الفرد، الخصاص المائي، تراجع كمي ونوعي، استنزاف المياه غير المتجددة، الصراعات الإقليمية حول الموارد المائية، ... • عوامل مناخية : الموقع في المجال الجاف/توالي سنوات الجفاف/عدم انتظام التساقطات • عوامل اقتصادية : استنزاف الماء من قبل الأنشطة الفلاحية والسياحية والصناعية كما ونوعا..... • عوامل اجتماعية وديمغرافية : التوسع الحضري ، النمو الديمغرافي ، التجهيز والترف...	1ن 2ن	3ن	أربعة مظاهر 0,25ن× 4 0,75 لكل نوع من العوامل
	المؤهلات الطبيعية للفلاحة الامريكية	• المناخ: التنوع المناخي ، تساقطات مهمة خاصة في القسم الغربي.....ز • التضاريس: سهول شاسعة وخصبة في الشرق والوسط، جبال ومراعي في الغرب.... • الموارد المائية: أنهار دائمة الجريان وشبكة هيدروليكية كثيفة، موارد مائية متجددة وباطنية • التربة والغطاء: متنوعة وخصبة في السهول، الغابات والمراعي	0,5ن 0,5ن 0,5ن 0,5ن	2ن	ثلاثة أنواع من المؤهلات مع شرحها تستوجب النقطة الكاملة
	مظاهر قوة الفلاحة الامريكية	• فلاحة عصرية حديثة ، اتساع المجالات المستغلة فلاحيا ، المناطق المتخصصة (قسم شرقي للزراعة وقسم غربي للإنتاج ،انتاج زراعي كثيف ومتنوع ، الصدارة العالمية ف تصدير مجموعة من المنتجات الفلاحية ، البورصة العالمية المنتجات الفلاحية بشيكاغو ،الاكروبزنيس.....	0,5ن × 4	2ن	تقرير أربعة مظاهر يستوجب النقطة الكاملة
الجانب الشكلي		**جمالية العرض / مقروئية الخط / سلامة المنتوج من الأخطاء اللغوية**		1ن	

المملكة المغربية
وزارة التربية الوطنية والتكوين المهني والتعليم العالي والبحث العلمي

الاكاديمية الجهوية للتربية والتكوين لجهة الداخلة وادي الذهب
المركز الجهوي للامتحانات

الامتحان الجهوي الموحد للبكالوريا
السنة الأولى من سلك الباكالوريا
الدورة العادية 2021 (المترشحون المتمدرسون)
- الموضوع-

المادة	التاريخ والجغرافيا	مدة الإنجاز	ساعتان
الشعبة	العلوم التجريبية والعلوم الرياضية علوم الاقتصاد والتدبير	المعامل المعامل	2 3

❖ **مادة الجغرافيا: الاشتغال بوثائق 10ن/10ن** اقرأ (ني) بتمعن الوثائق الأربع الآتية لإنجاز المطلوب:

الوثيقة 1 :

جدول: تطور مجموع السكان ونسبة الساكنة الحضرية بالمغرب بين سنتي 1960 و2020.

السنوات	مجموع السكان بالمليون نسمة	نسبة الساكنة الحضرية ب %
1970	14.9	34.6
1980	19.3	41,1
1990	24.1	48.6
2000	28.3	53,3
2010	32.1	58
2020	35.9	63.4

المصدر: المندوبية السامية للتخطيط

الوثيقة 2:

«إن المدينة (المغربية) لم تعد تشجع على الهجرة لأنها تشهد ركودا عمرانيا، تجسد على الخصوص في انشار السكن العشوائي وظهور ما يسمى بالقطاع غير المنظم، الذي يولد مجموعة من العوامل التي تكرس مظاهر الفقر، تتجسد من خلال أنماط معيشية هشة يعيش في ظلها جزء كبير من سكان المناطق الحضرية. ومع ذلك، فإن الهجرة القروية تعد ظاهرة لا رجعية ولا تزال تولد هوامش حضرية ومدن صفيح تستقبل سنويا أكثر من 10000 أسرة، في حين تتعامل السياسات الحضرية مع هذه الظاهرة على أنها كم من المشاكل الطارئة، وتذهب في ذلك حد الوصم الضمني لهؤلاء السكان المهاجرين، بدل التخطيط لاستقبالهم ومواكبة اندماجهم الثقافي والاجتماعي والاقتصادي والبيئي.

إن هذه الوضعية ليست مجرد رد فعل آني على أزمة اقتصادية، بل هي أيضا بداية تشكل واقع اجتماعي...ربما يزيد من تفاقم مظاهر التمييز الاجتماعي والمجالي التي تعيشها المدينة المغربية. ويمكن القول إن تحول المجتمع المغربي نحو مجتمع حضري بالأساس يتيح فرصا كبيرة ويخلق مشاكل متعددة للسلطات العمومية، من أجل المواكبة والتحكم في عمليات التغيير والتأهيل المترتبة عن هذا التمدن السريع» .

تقرير المجلس الاقتصادي والاجتماعي والبيئي، **إنجاح الانتقال نحو المدن المستدامة**، إحالة ذاتية رقم 2017/32، Canaprint، 2018، ص ص.14-15.

الوثيقة 3:

«على الرغم من تناقصها المضطرد، فإن الاستهلاك المفرط للموارد المائية، لاسيما المياه الجوفية، يتزايد في بلادنا، دون تقيد صارم لما يقتضيه القانون لاستغلال الموارد المائية، فضلا عن الضعف المسجل على مستوى فعالية آليات المراقبة.

وقد شهدت بعض المدن المغربية في السنوات الأخيرة احتجاجات للساكنة المحلية بسبب تواتر ظاهرة العطش وصعوبة الولوج إلى الماء الشروب، في وقت يستمر فيه استخدام المياه الصالحة للشرب لسقي المساحات الخضراء وبعض المشاريع السياحية، ناهيك عن استمرار بعض الزراعات التي تستهلك الكثير من الماء. »

http://www.cese.ma/media/2020/11/Alerte-CESE-VA-1.pdf تاريخ الاطلاع : 2021/02/21

الوثيقة 4:

«يتوفر الوطن العربي على موارد طبيعية غنية ومتنوعة تشكل القاعدة الأساسية لاقتصاداته ومصدر العيش لسكانه. وتتميز هذه الموارد بهشاشتها نتيجة للظروف البيئية القاسية المتمثلة في المناخ الجاف والتربة غير الخصبة في معظم الأحوال. وتشهد هذه الموارد تدهوراً كبيراً بسبب سوء الاستغلال، مما أدى إلى انتشار ظاهرة التصحر.
وفي إطار مكافحة هذه الظاهرة بادرت كل الدول العربية بالتصديق على اتفاقية الأمم المتحدة لمكافحة التصحر، وتبذل جهوداً حثيثة لتنفيذ بنودها بما في ذلك وضع الخطط الوطنية لمكافحة التصحر، وإحداث الآليات الضرورية لبلورة وتنفيذ وتتبع وتقييم البرامج والمشاريع الهادفة إلى الحد من التصحر ومعالجة آثاره».

جامعة الدول العربية، المنظمة العربية للتنمية الزراعية، **دراسة حول مؤشرات رصد التصحر في الوطن العربي**، الخرطوم، يناير 2003، ص.9.

المطلوب:

1-حول (ي) معطيات الوثيقة 1 المتعلقة بنسبة الساكنة الحضرية إلى مبيان بالأعمدة.....3ن
2- صف(ي) الظاهرة الممثلة في المبيان ثم فسر(ي)ها.....1ن
3-استخرج (ي) من الوثائق المعطيات الآتية:
أ- من الوثيقة 2: انعكاسات ظاهرة التمدين على المدينة المغربية.....1ن
ب-من الوثيقة 3: مظاهر مشكل الماء في المغرب وعوامله.....1ن
ج- من الوثيقة4 : العوامل المفسرة لهشاشة الموارد الطبيعية في الوطن العربي، والتدابير المتخذة لمكافحة التصحر.....2ن
4-اكتب (ي)، انطلاقا من مكتسباتك، فقرة تبرز (ين) فيها أربعة اختيارات مجالية كبرى لسياسة إعداد التراب الوطني وغاياتها....2ن

❖ مادة التاريخ: الموضوع المقالي 10ن/10ن

اكتب (ي)، حسب اختيارك، في واحد من الموضوعين الآتيين:

▪ الموضوع الأول:

شهدت الدول الرأسمالية خلال القرن 19م مجموعة من التحولات الاقتصادية التي ساهمت في تأجيج التنافس الإمبريالي بينها؛ والذي انتهى باندلاع الحرب العالمية الأولى.
اكتب (ي) موضوعا مقاليا تبين (ين) فيه ما يأتي:

- مظاهر وعوامل التحولات الصناعية والفلاحية في الدول الرأسمالية خلال القرن 19م؛
- الوسائل والأساليب التي استعملتها الدول الرأسمالية في إطار التنافس الإمبريالي؛
- النتائج السياسية للحرب العالمية الأولى.

▪ الموضوع الثاني:

عرفت كل من الدول الرأسمالية والمشرق العربي خلال القرن 19م تحولات فكرية، تباينت عواملها ونتائجها؛ في حين عانى المغرب خلال نفس القرن من ضغوطات استعمارية متنوعة، حاول مقاومتها باتخاذ حزمة إصلاحات همت مجالات مختلفة.
اكتب (ي) موضوعا مقاليا تبرز (ين) فيه ما يأتي:

- التحولات الفكرية التي عرفتها الدول الرأسمالية خلال القرن 19م؛
- عوامل اليقظة الفكرية بالمشرق العربي خلال القرن 19م؛
- الإصلاحات العسكرية التي قام بها المغرب خلال القرن 19م وأسباب فشلها.